СЕРИЯ "МАТЕМАТИКА"

СРАВНЕНИЕ ЧИСЕЛ

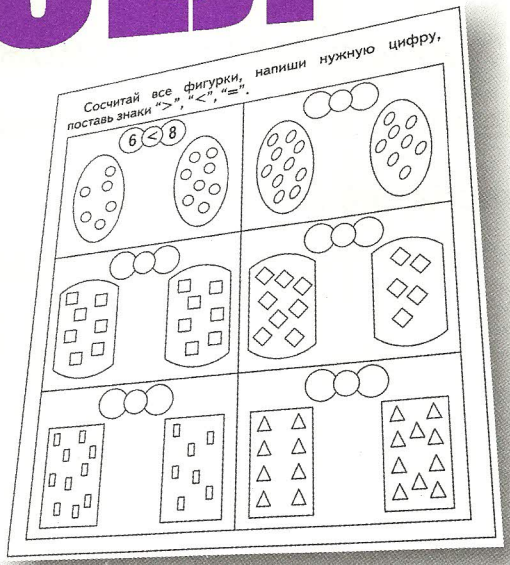

Сосчитай, сколько на страничке яблок, ягод, вишенок. Чего больше, чего меньше?

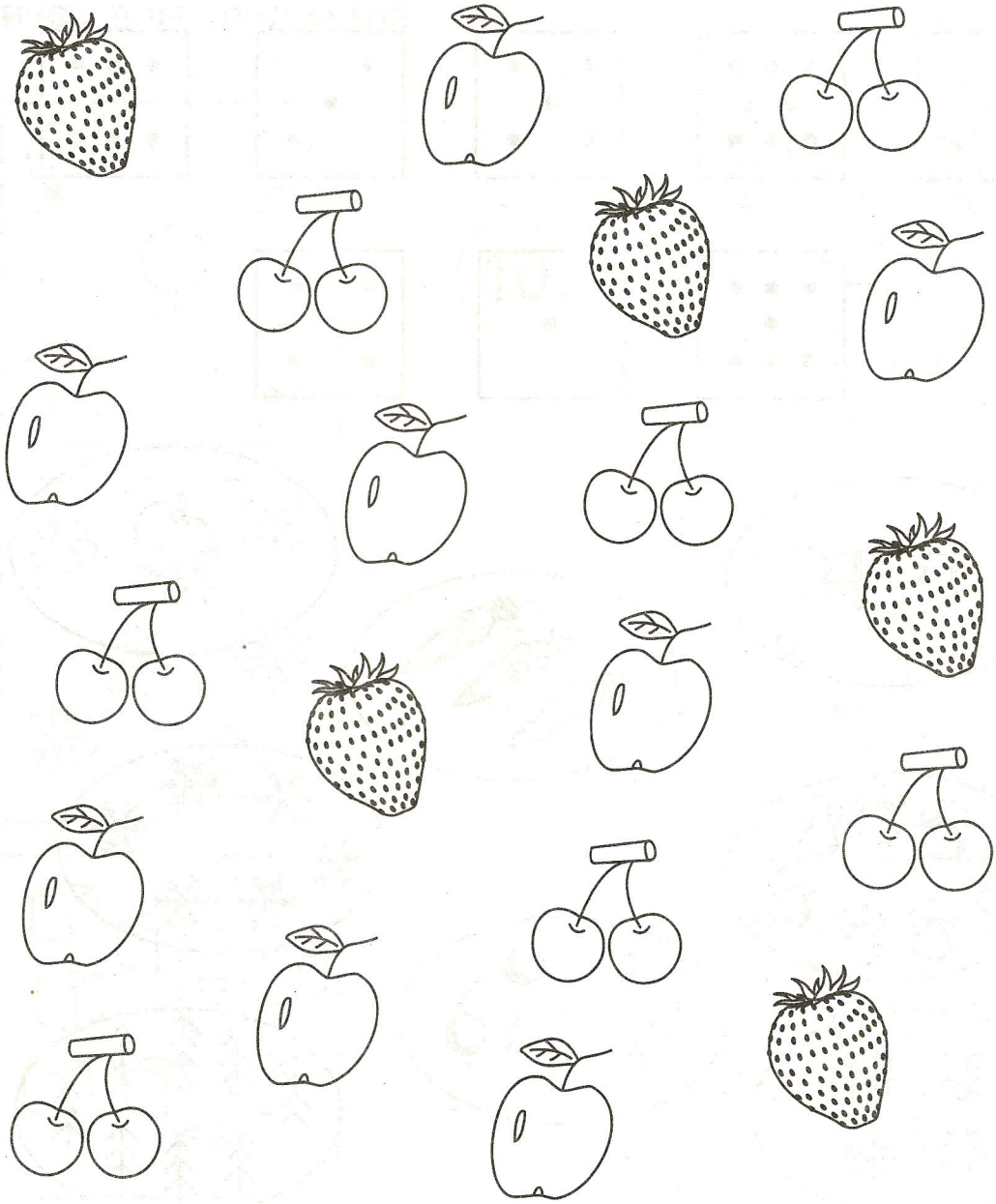

Соедини стрелочками одинаковое количество точек в квадратиках и предметов в овалах.

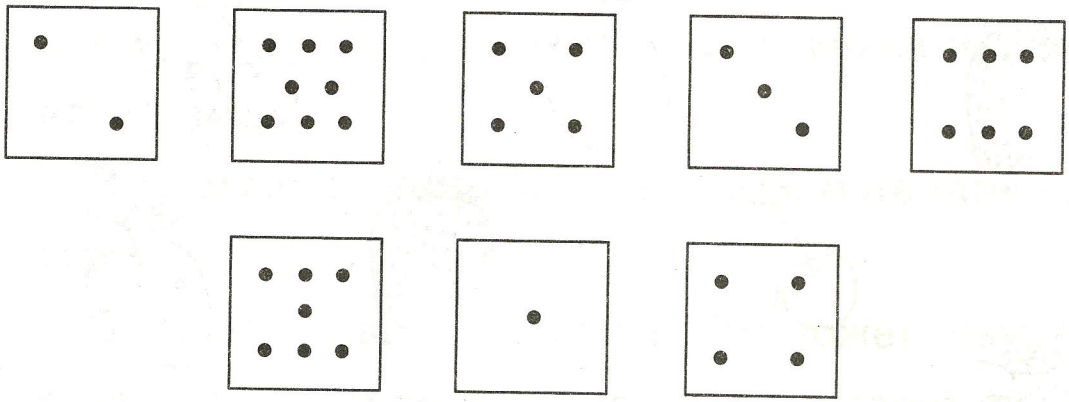

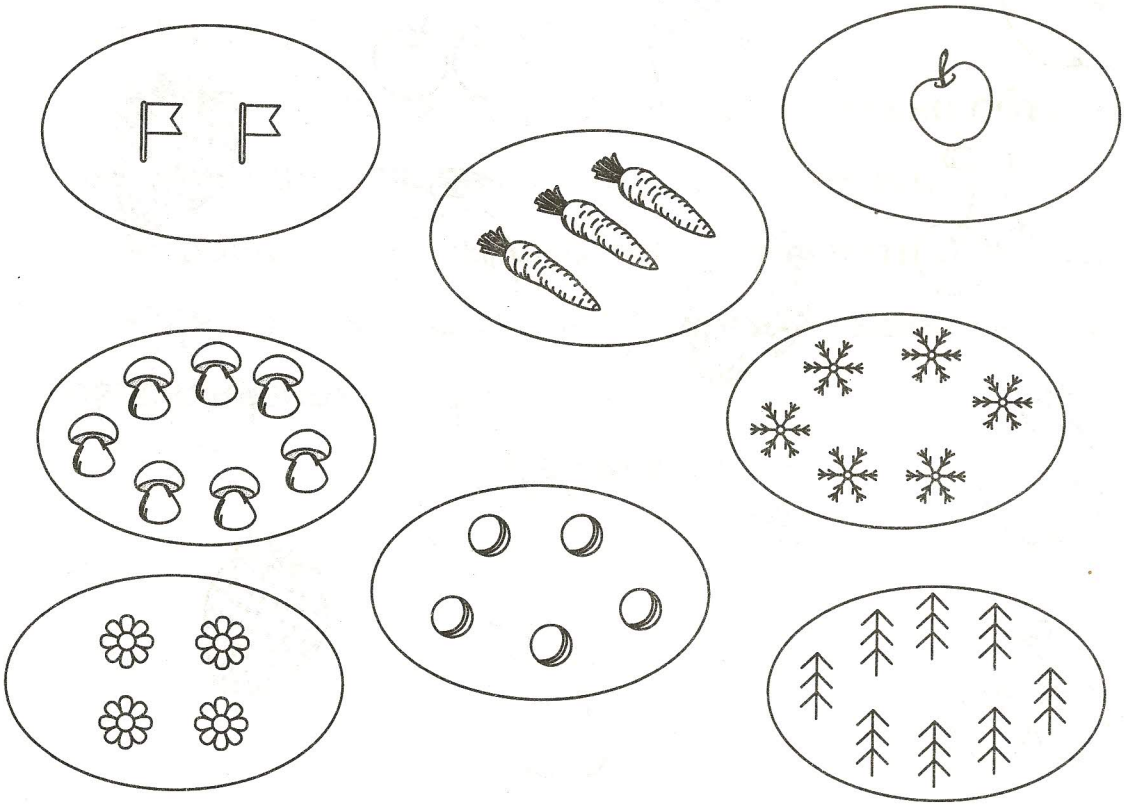

Сосчитай количество предметов в каждой рамке. Соедини с нужной цифрой и с одинаковым количеством предметов.

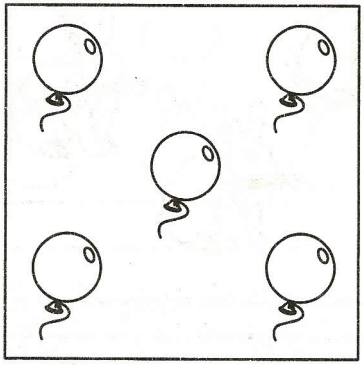

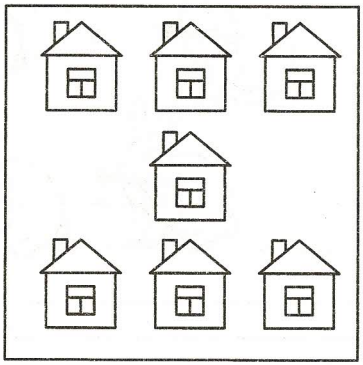

10

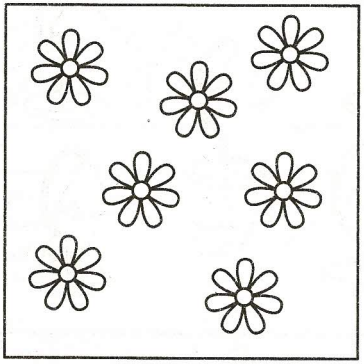

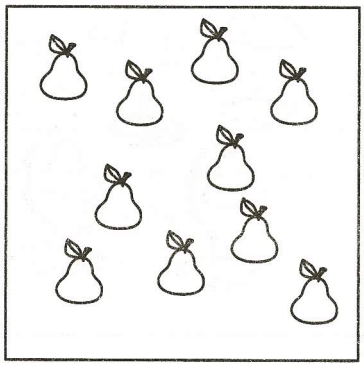

5

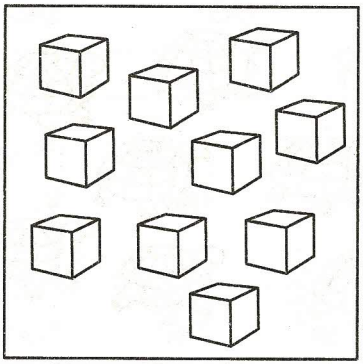

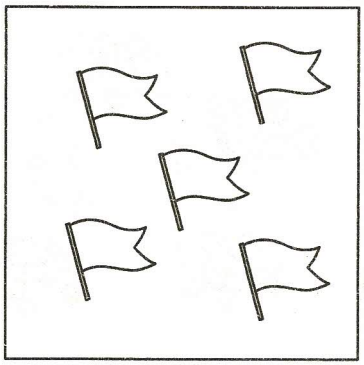

7

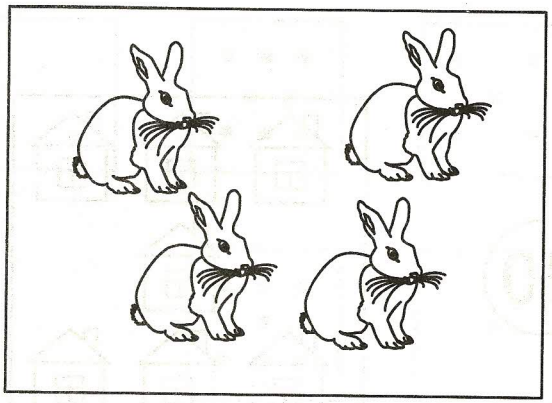

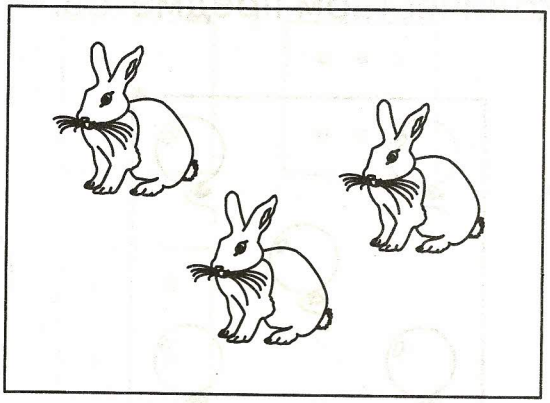

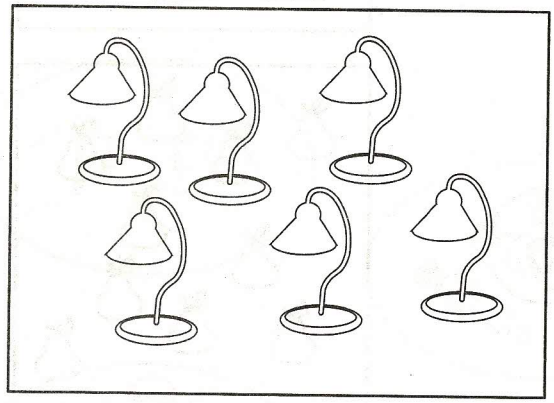

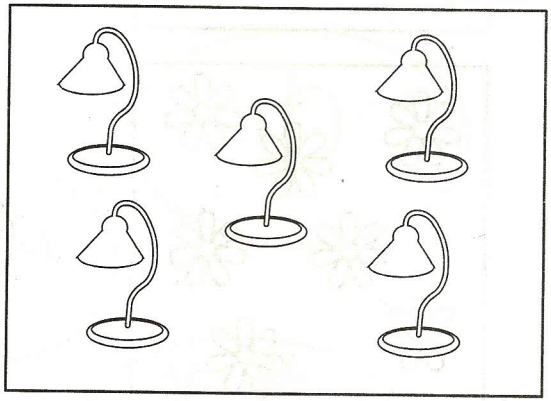

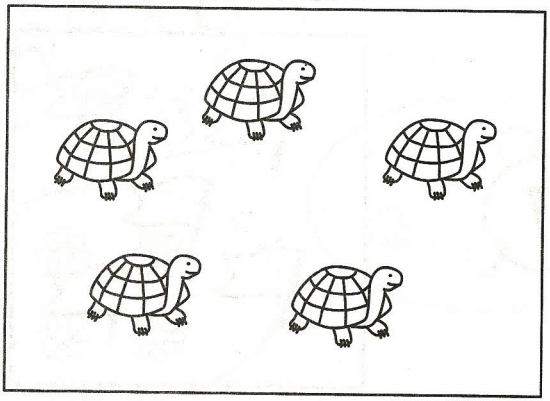

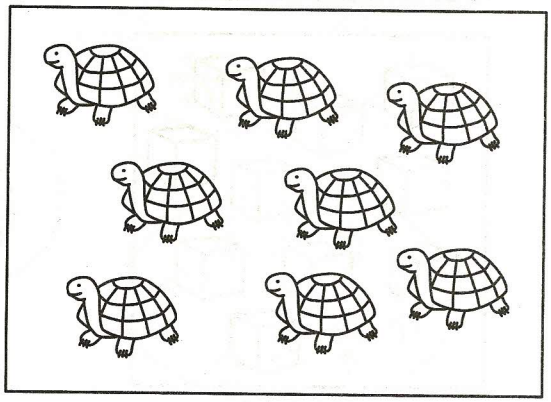

В каждом ряду сосчитай предметы слева и справа. Покажи предметы в тех квадратах, где их меньше.

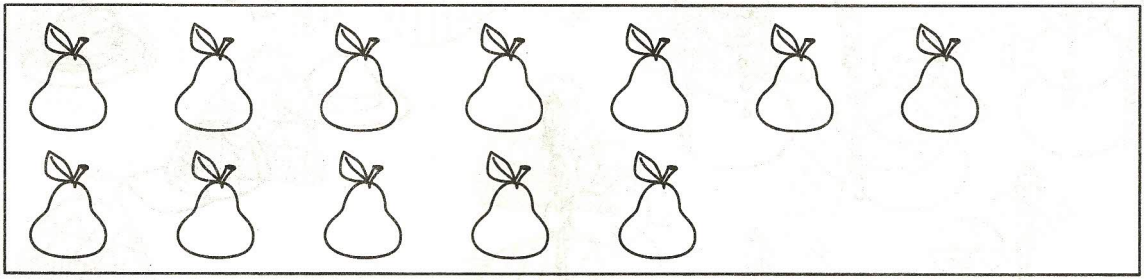

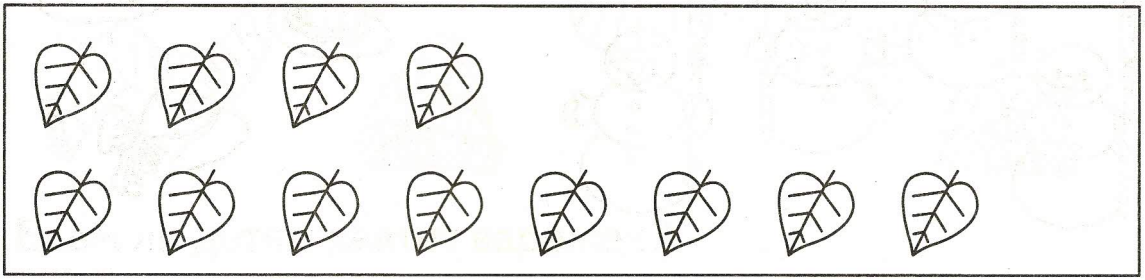

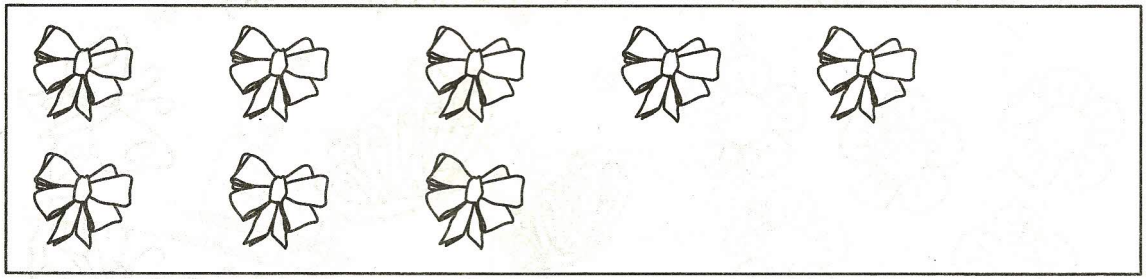

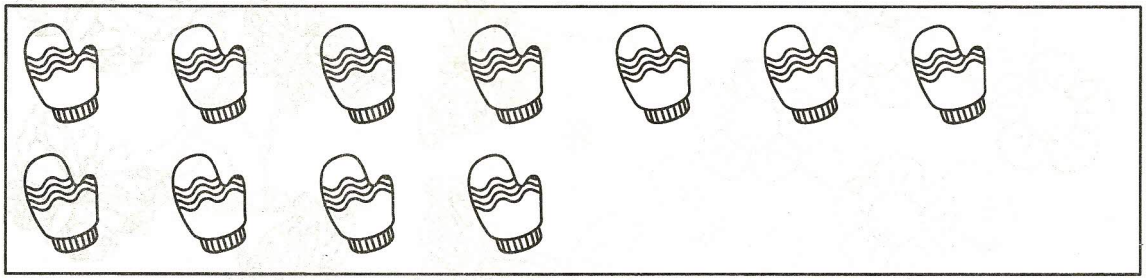

В каком ряду больше предметов? В каком меньше? На сколько больше? На сколько меньше?

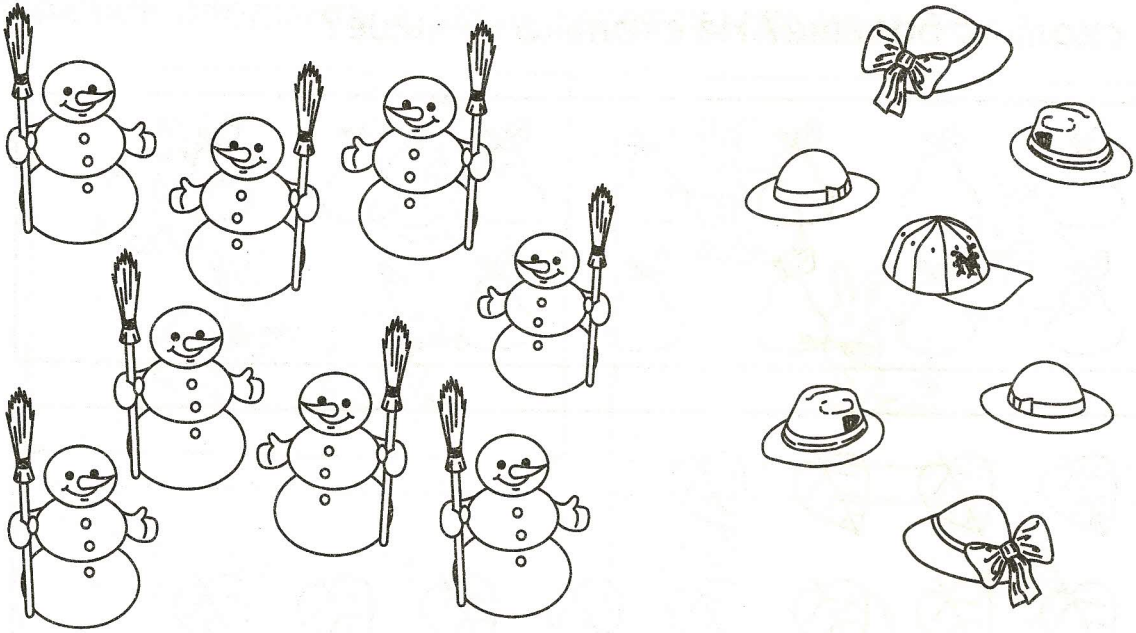

Всем ли снеговикам хватит шляп?

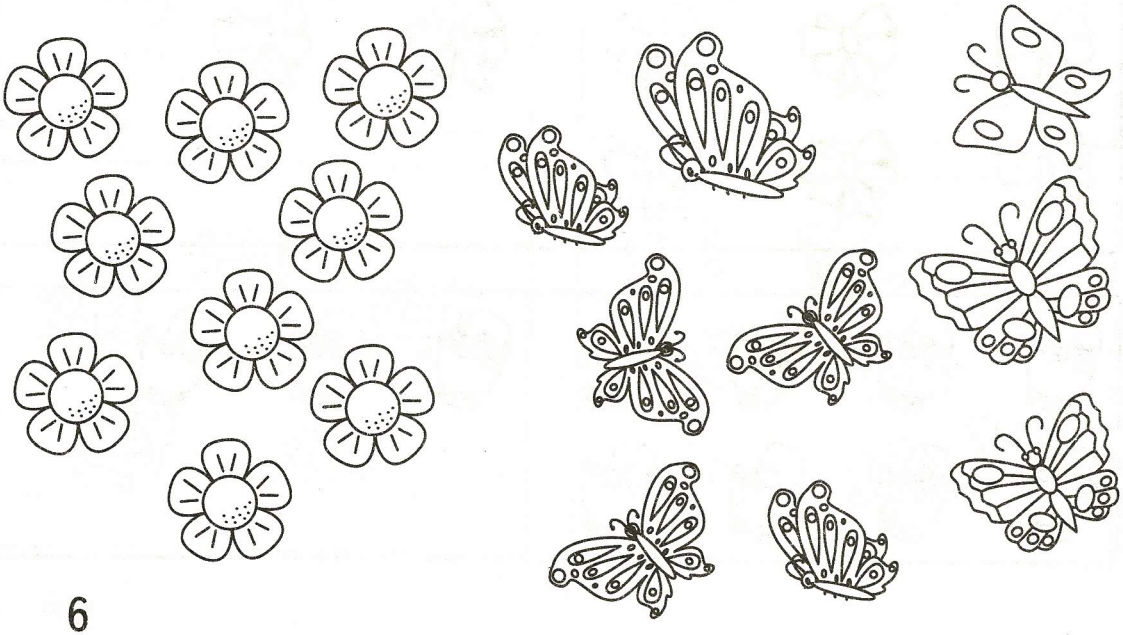

Всем ли бабочкам достанется по цветочку?

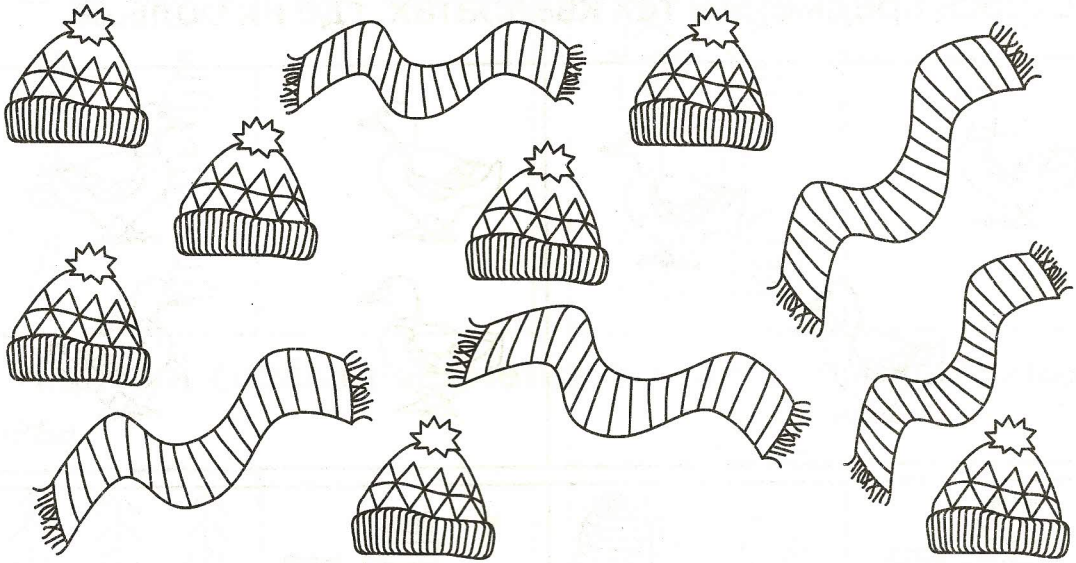

Каждой ли шапочке хватит по шарфику?

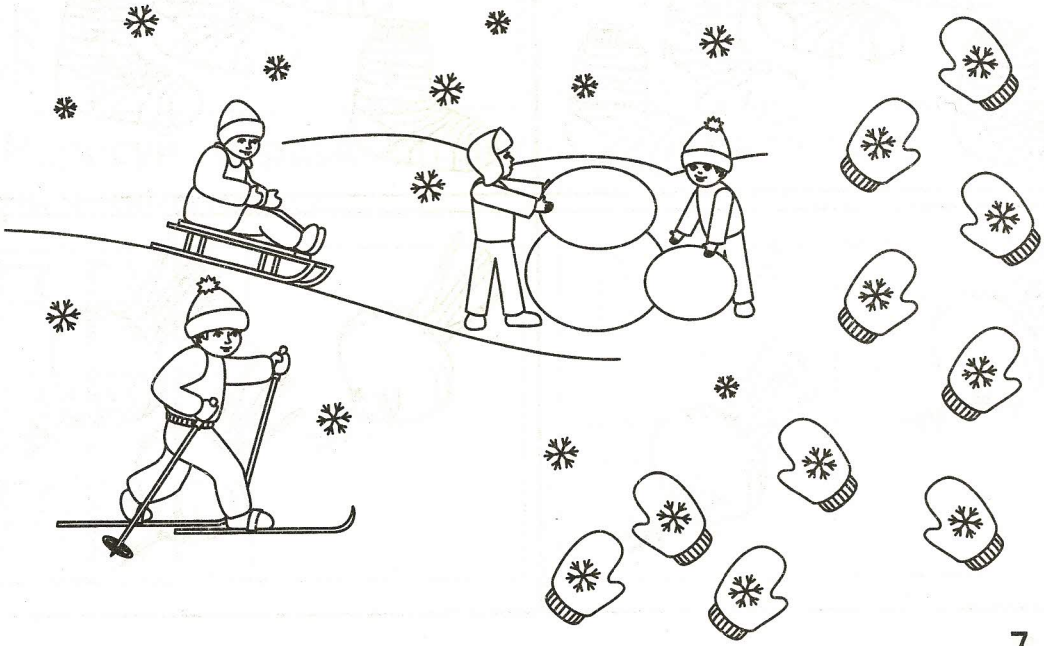

Всем ли детям хватит варежек?

В каждом ряду сосчитай предметы слева и справа. Раскрась предметы в тех квадратах, где их больше.

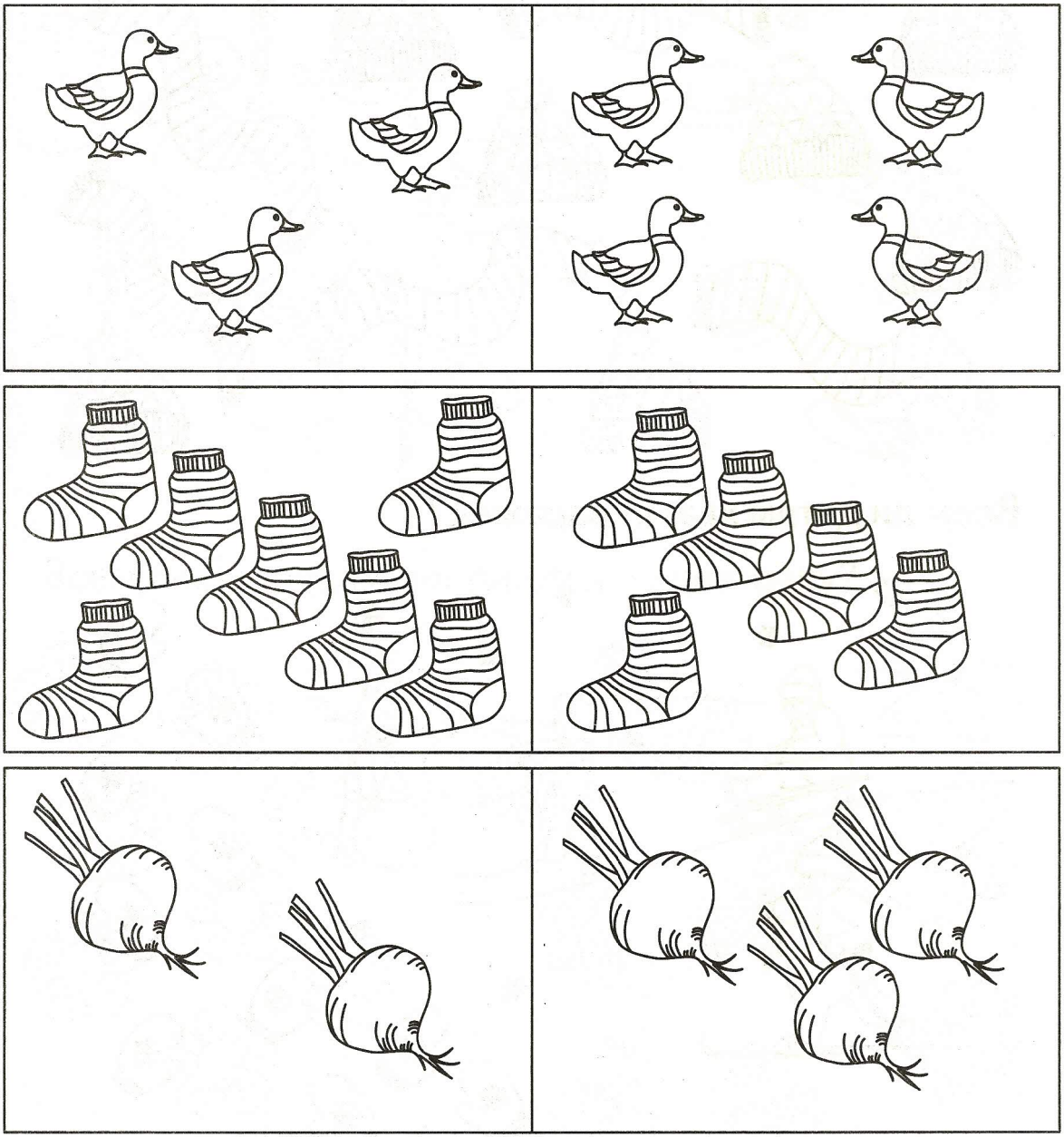

Нарисуй справа предметов больше, чем слева.

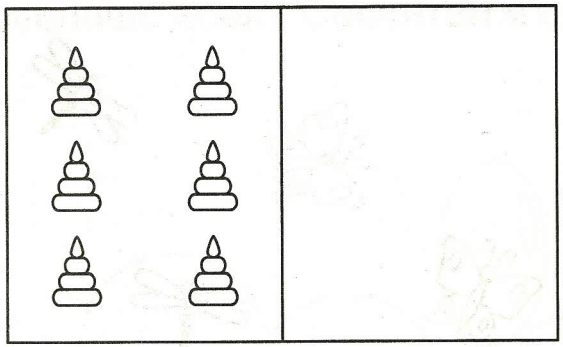

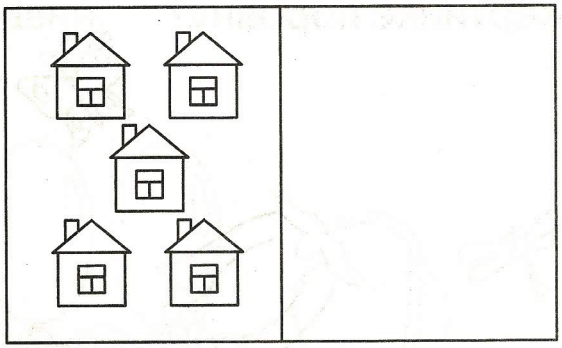

Нарисуй справа предметов меньше, чем нарисовано слева.

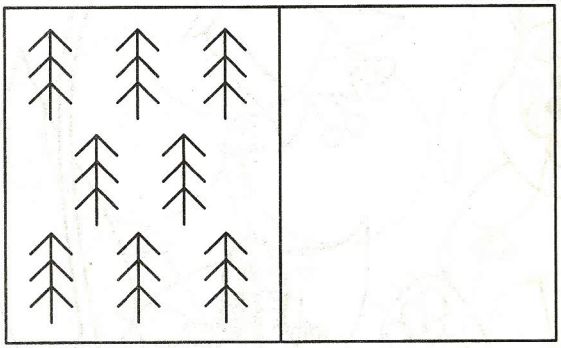

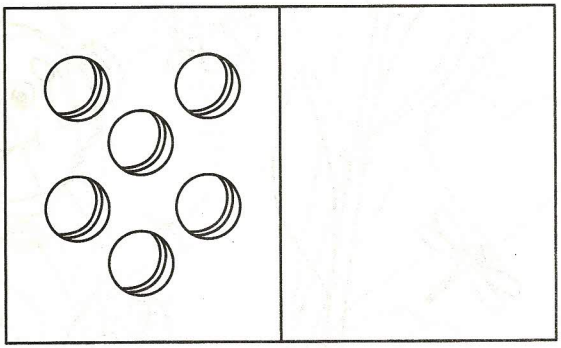

Нарисуй справа столько же предметов, сколько нарисовано слева.

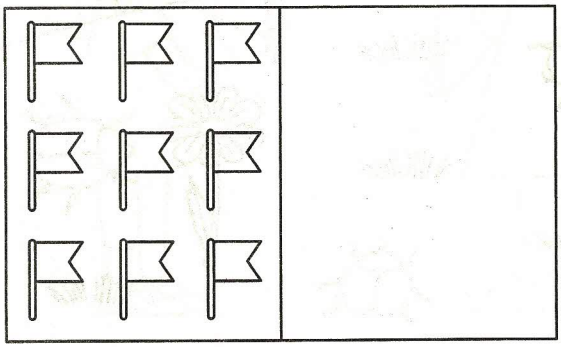

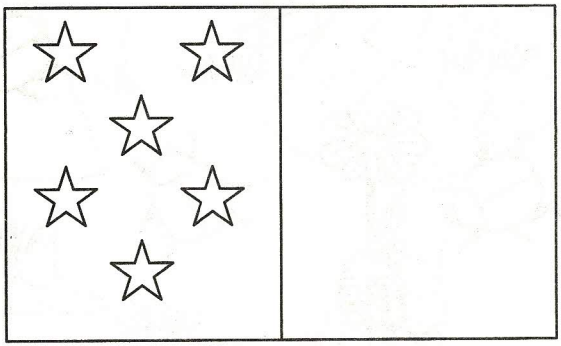

Кого на картинке больше, кого меньше? Кого на картинке поровну?

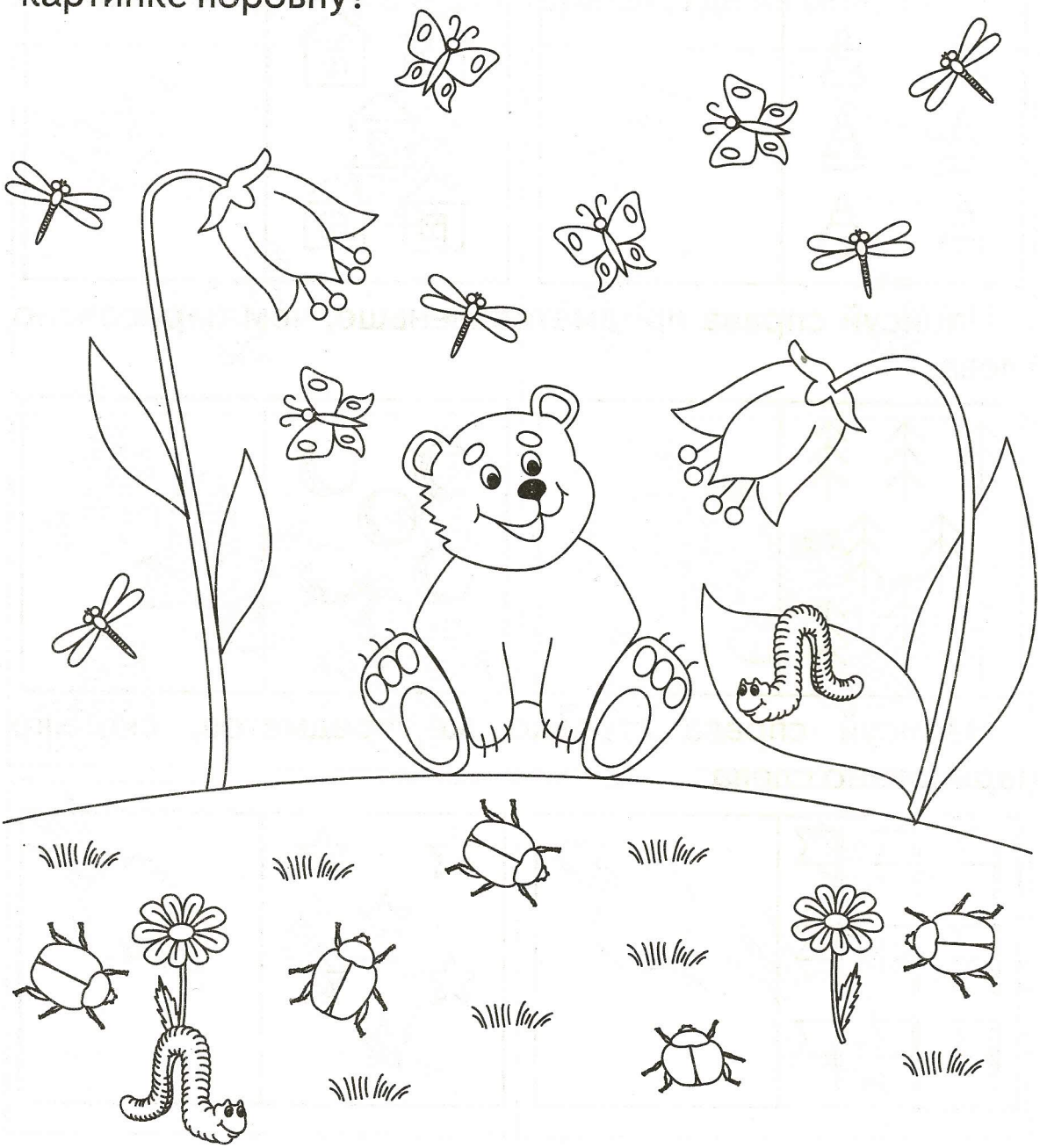

У какой девочки больше всех шариков, а у какой меньше всех? Сосчитай и сравни.

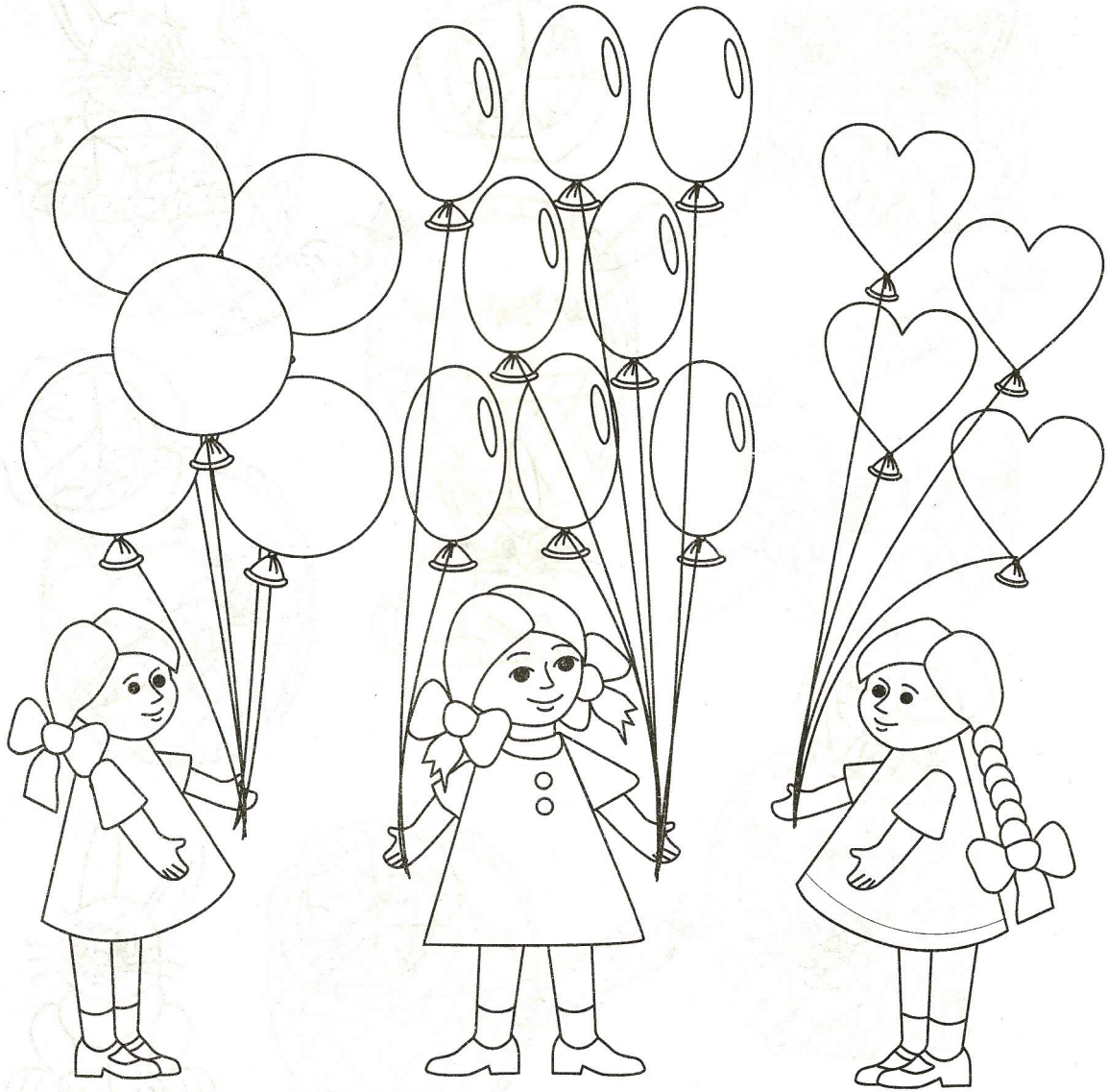

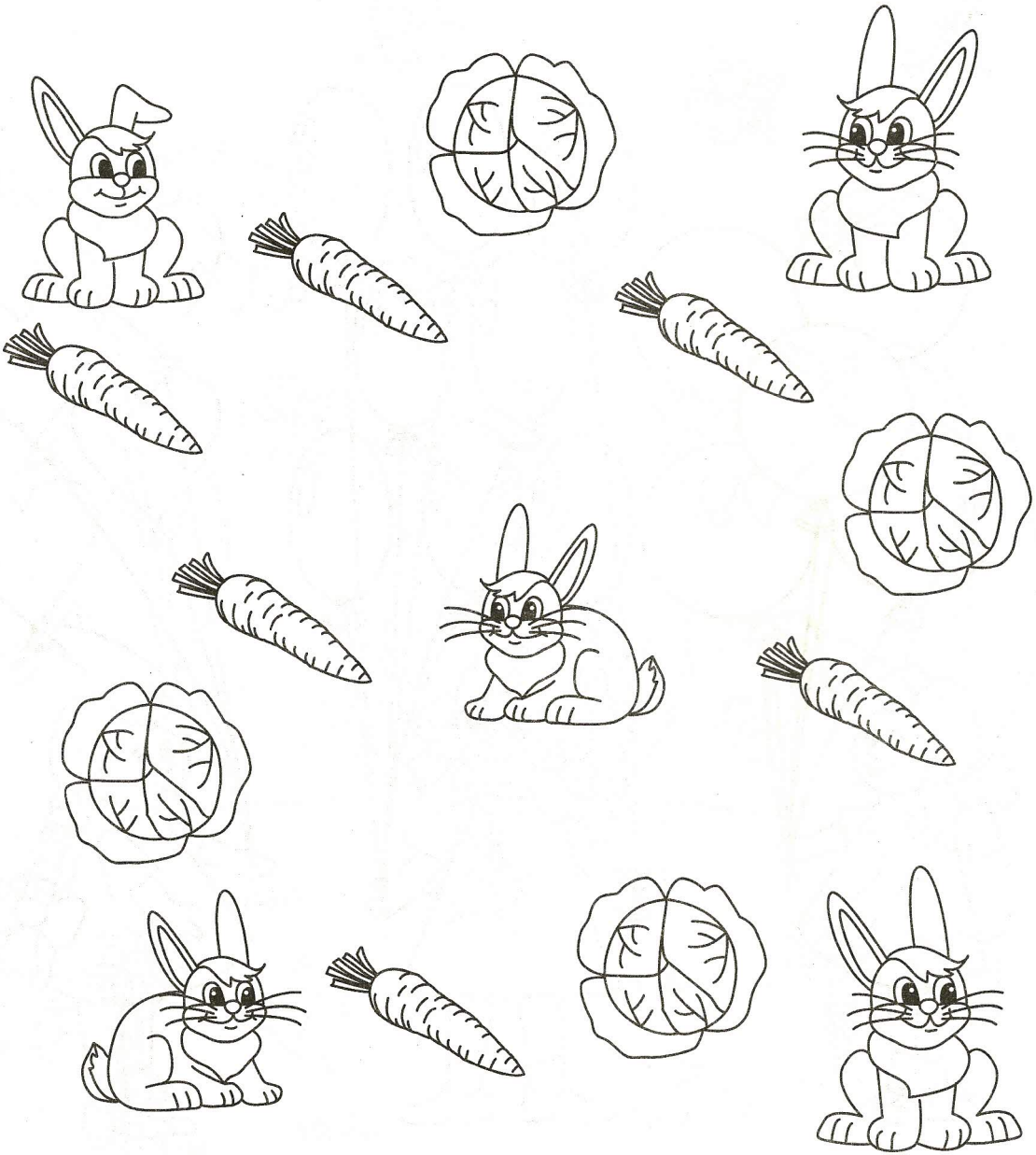

Всем ли зайцам хватит моркови и капусты? Чего больше — моркови или капусты?

В какой корзинке больше всего предметов? В какой меньше всего? В каких корзинах одинаковое количество?

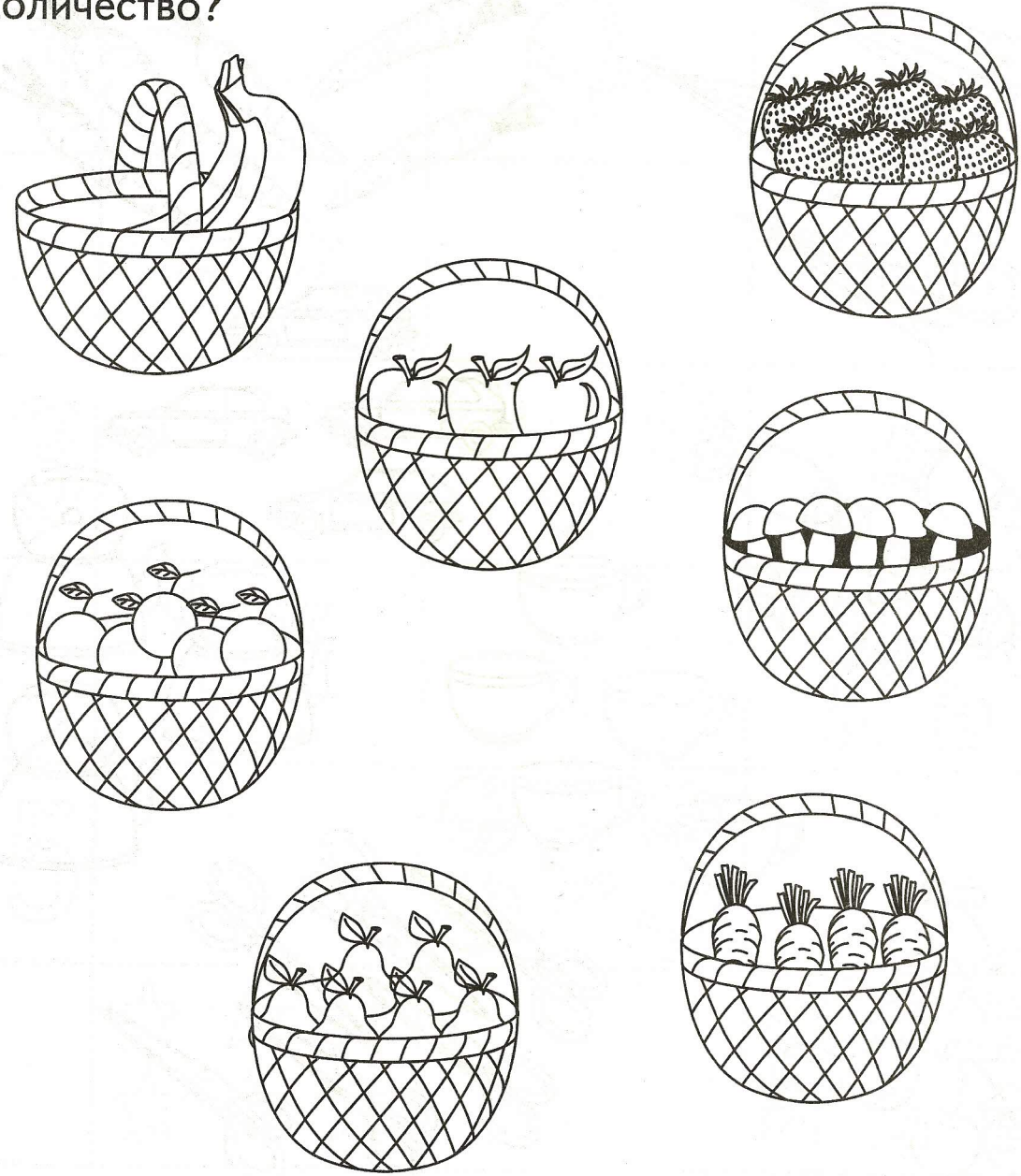

Соедини линиями одинаковое количество предметов.

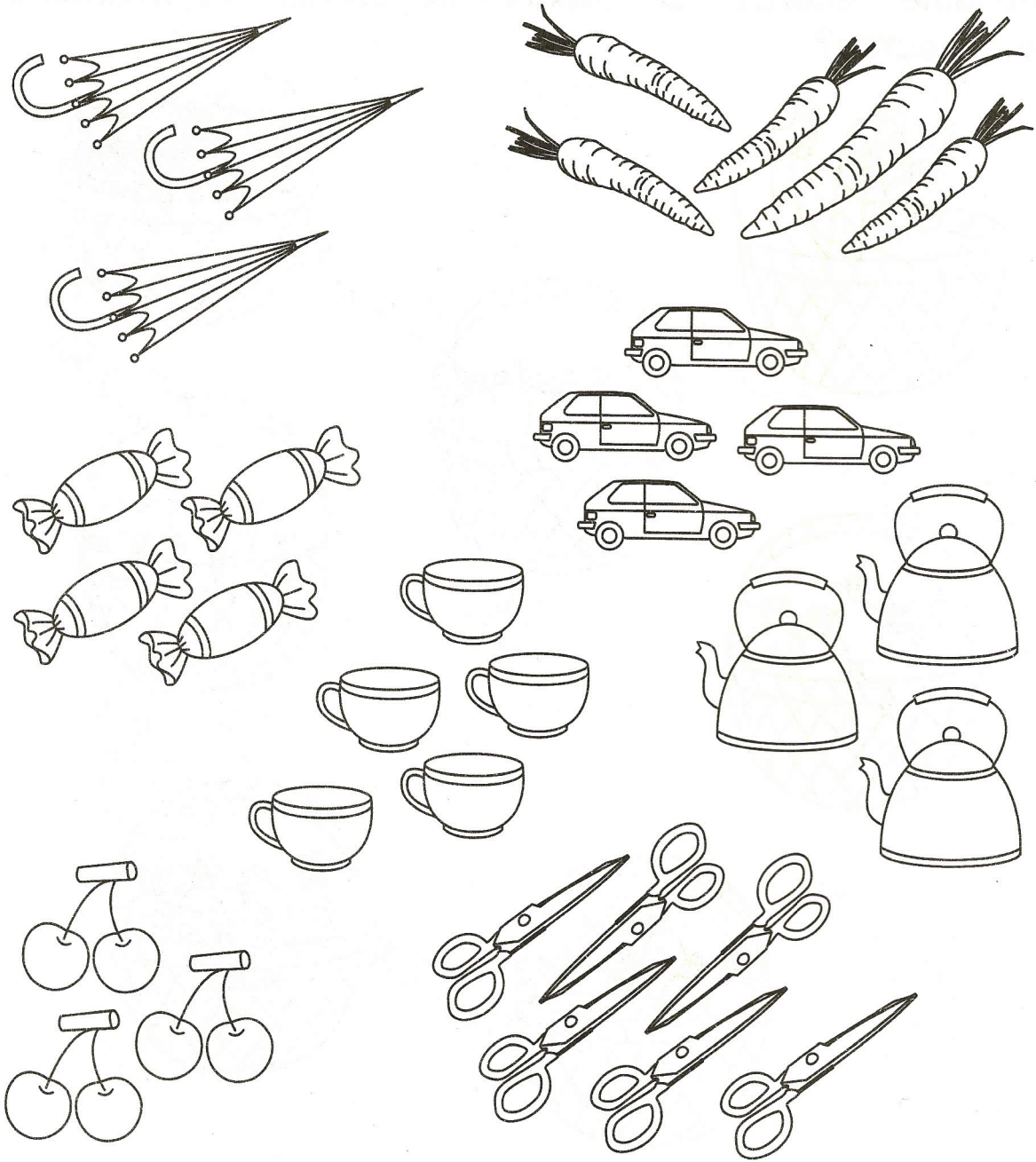

Уравняй таблицу. Дорисуй недостающие предметы.

1			
3			
5			

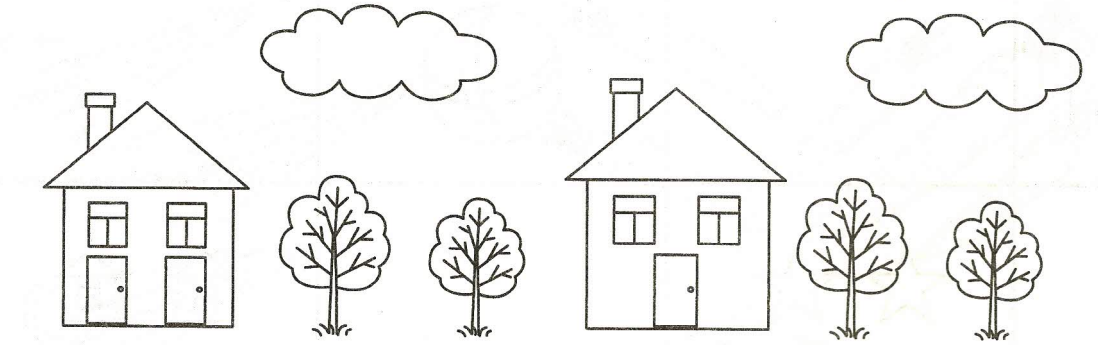

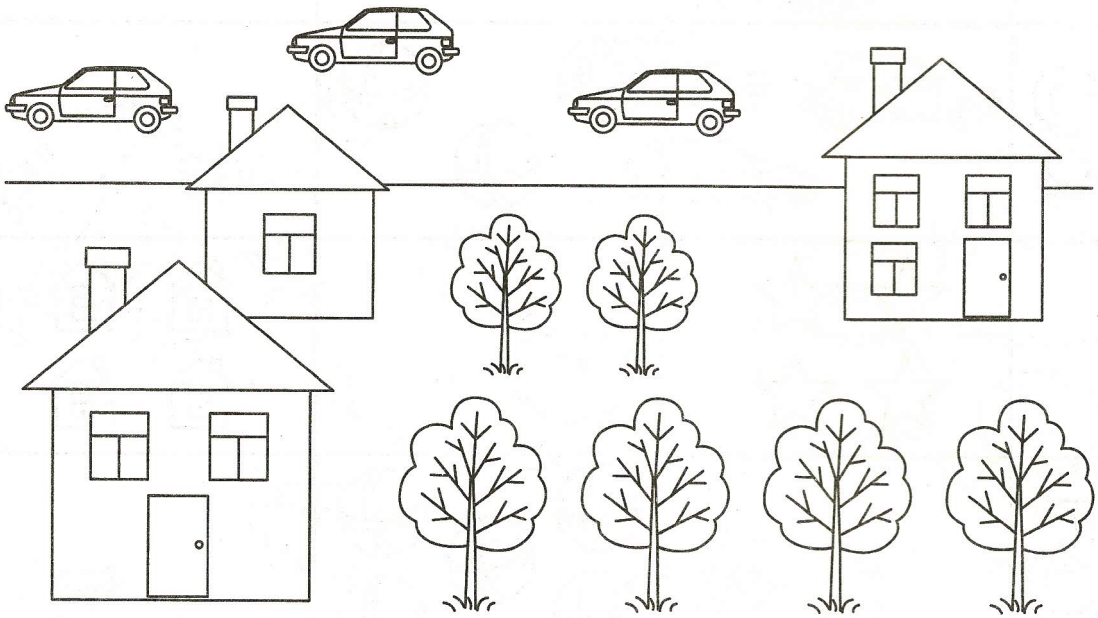

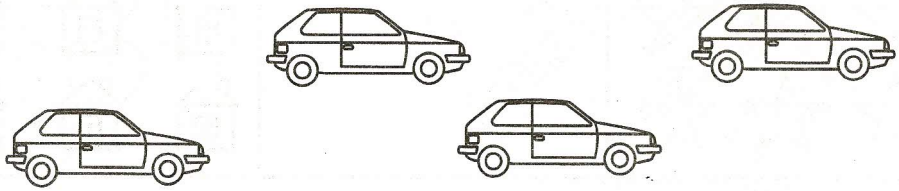

Сосчитай на этой страничке дома, деревья, окна и машины. Чего больше, чего меньше, чего поровну?

Где допущена ошибка?

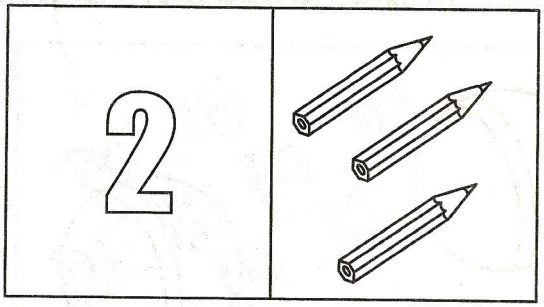

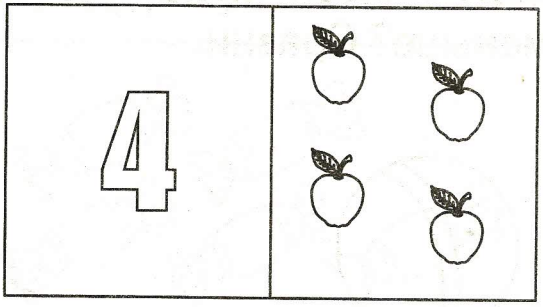

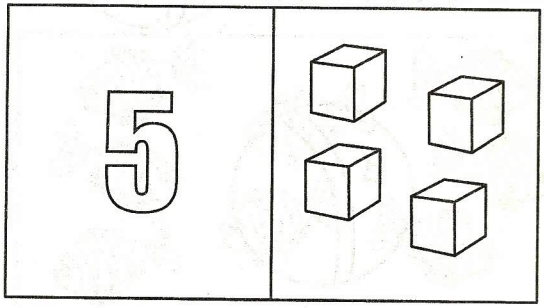

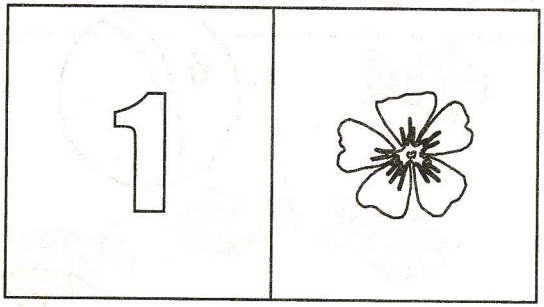

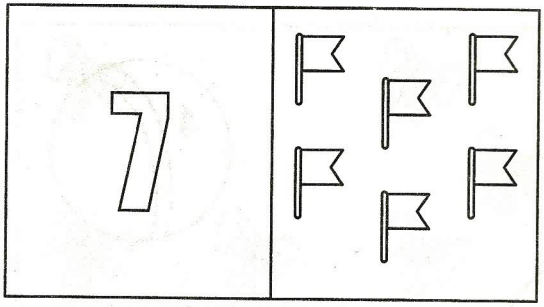

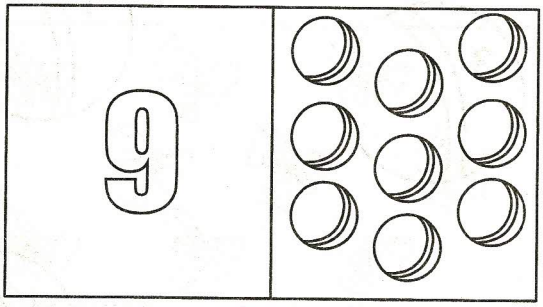

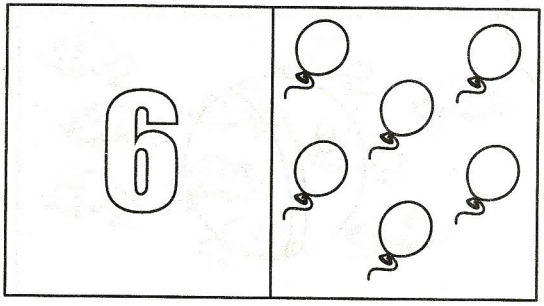

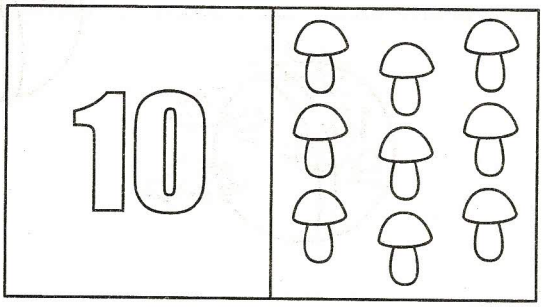

Дополни числовые пары так, чтобы в результате получилось число 10. Какое число больше, какое меньше? Сравни.

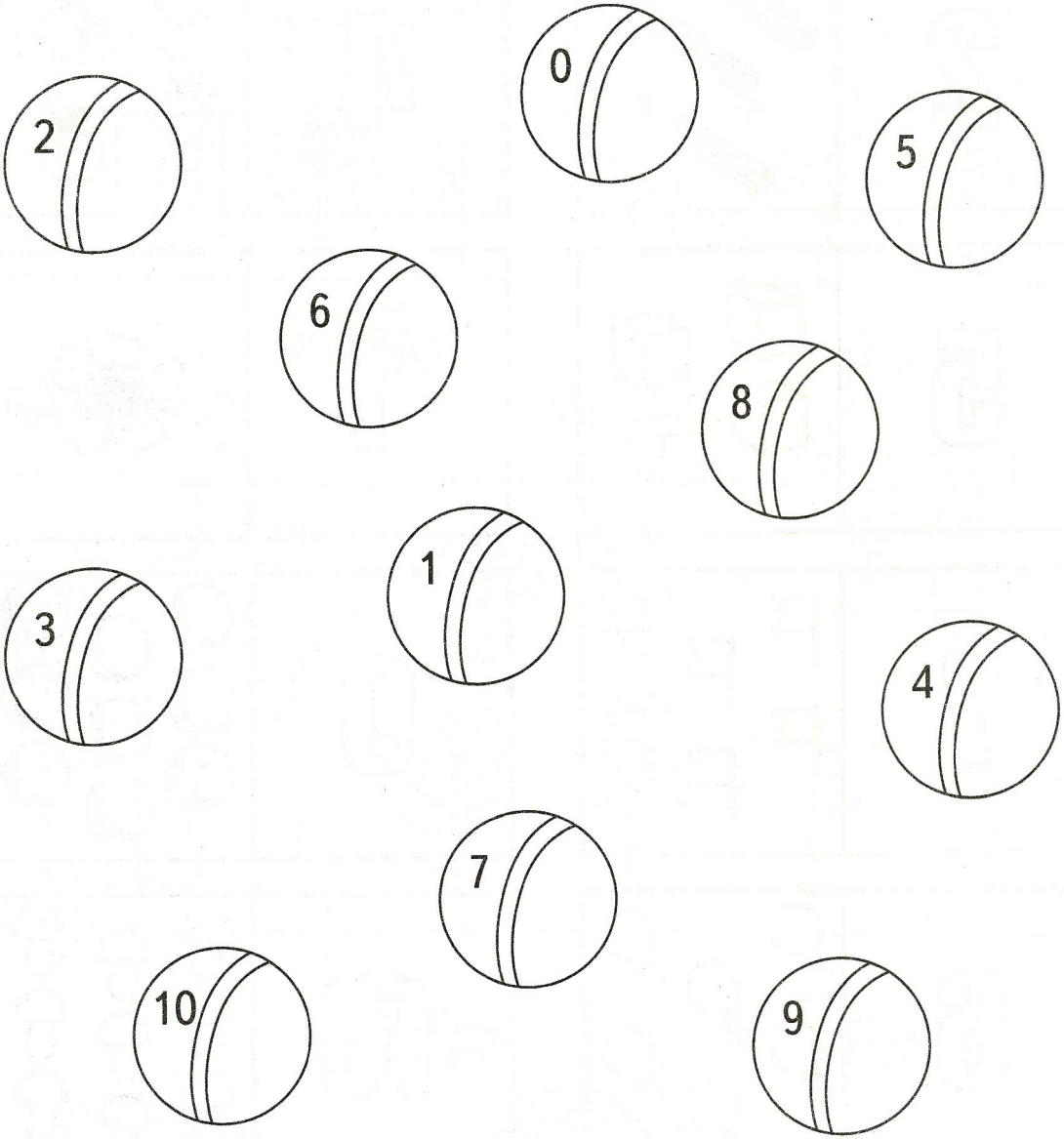

Сколько нужно дорисовать предметов в каждой группе, чтобы их стало поровну? Дорисуй их.

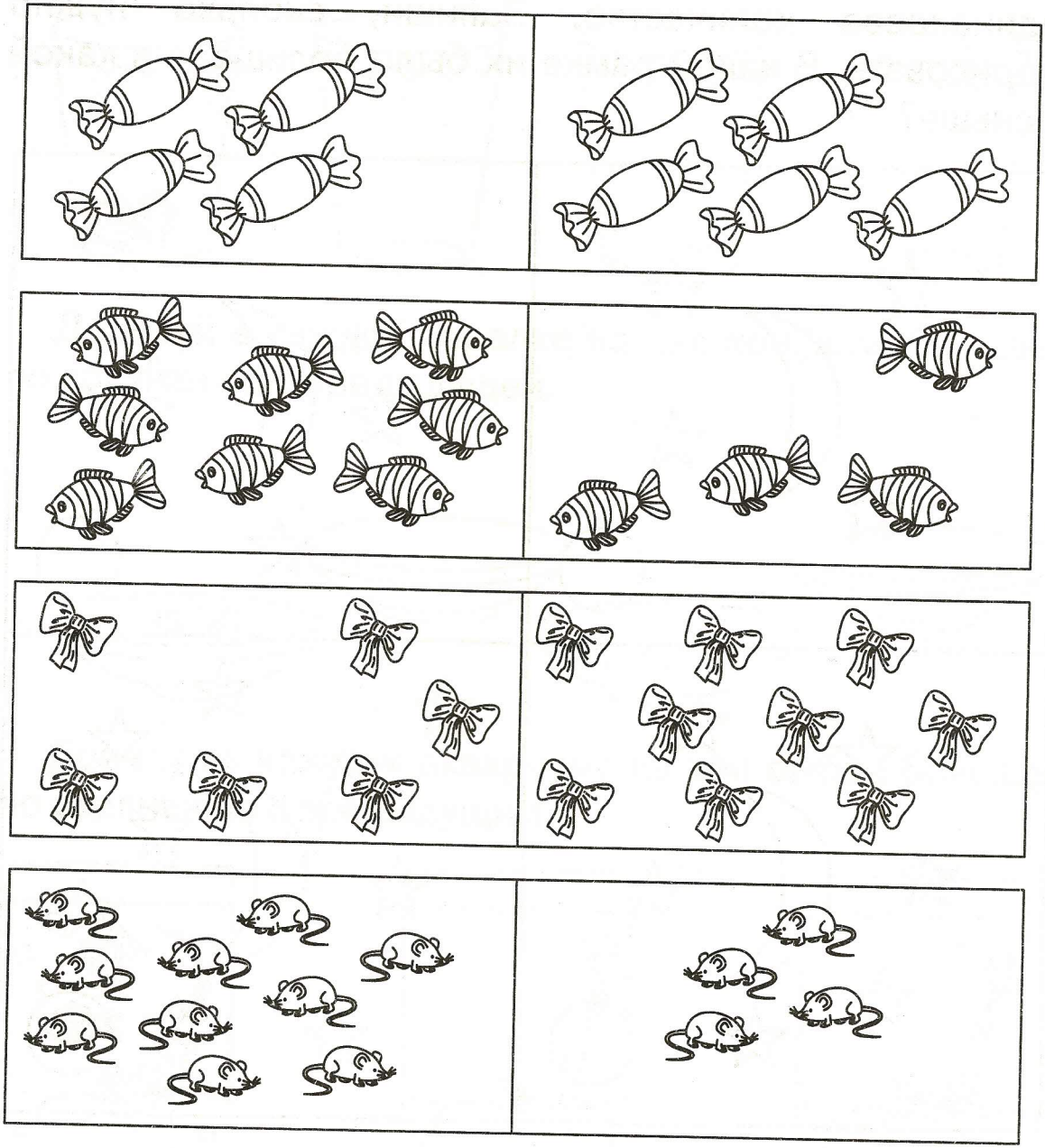

Сосчитай звездочки вокруг каждого полумесяца. Дорисуй звездочки, чтобы в каждой рамке их было одинаковое количество. Запиши, сколько нужно дорисовать. В какой рамке их было больше, а в какой меньше?

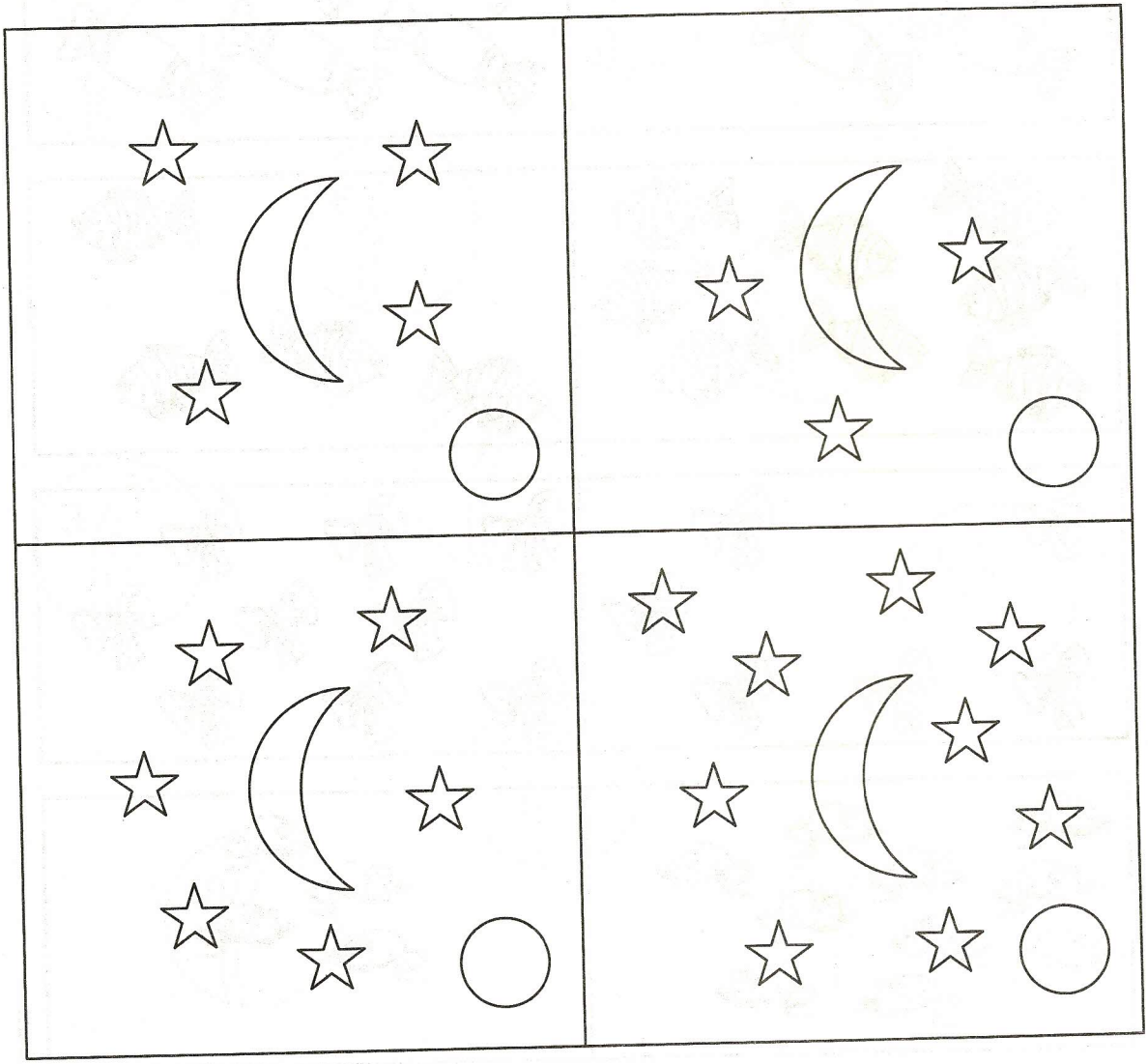

Дорисуй в каждом стакане на одну ягоду больше по сравнению с предыдущим.

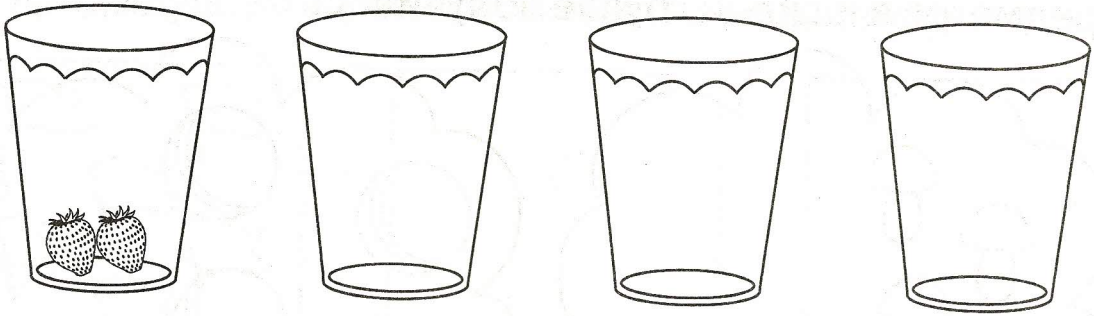

Дорисуй в каждой тарелке на две конфеты больше по сравнению с предыдущей.

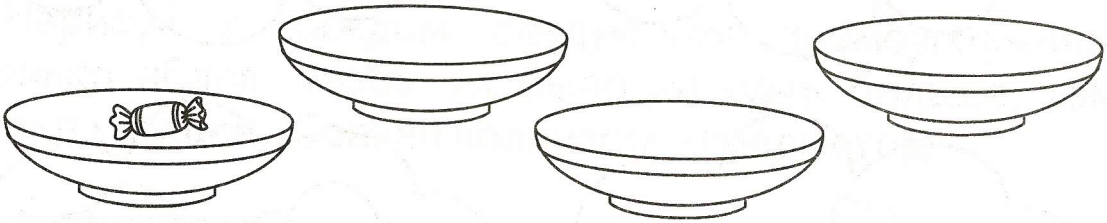

Дорисуй в каждом аквариуме на три рыбки больше по сравнению с предыдущим.

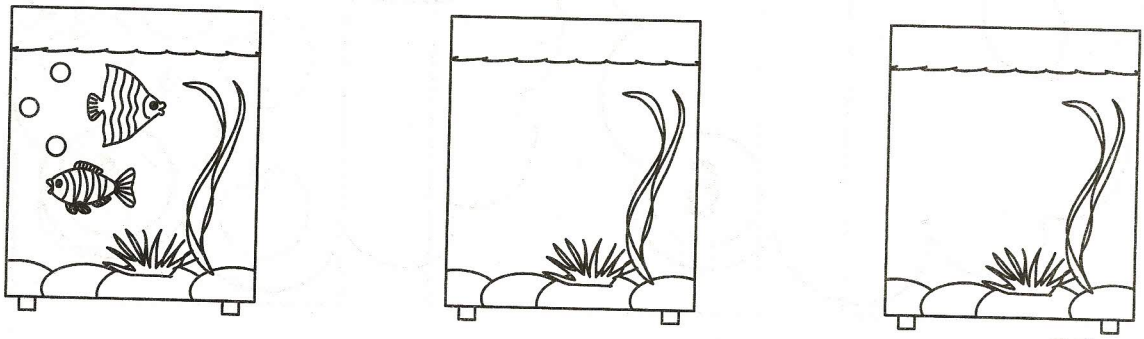

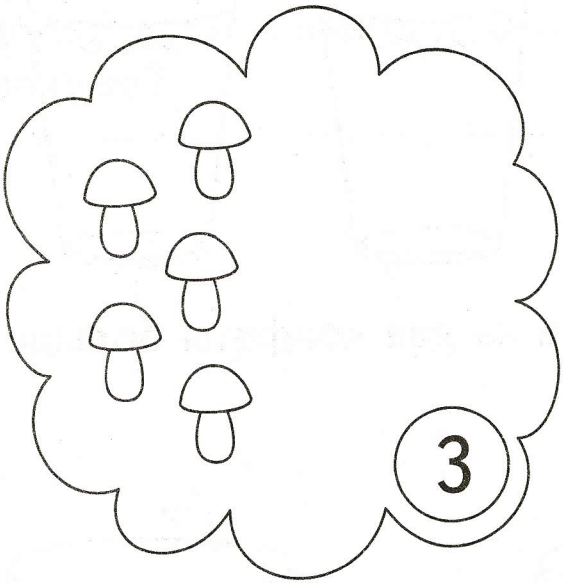

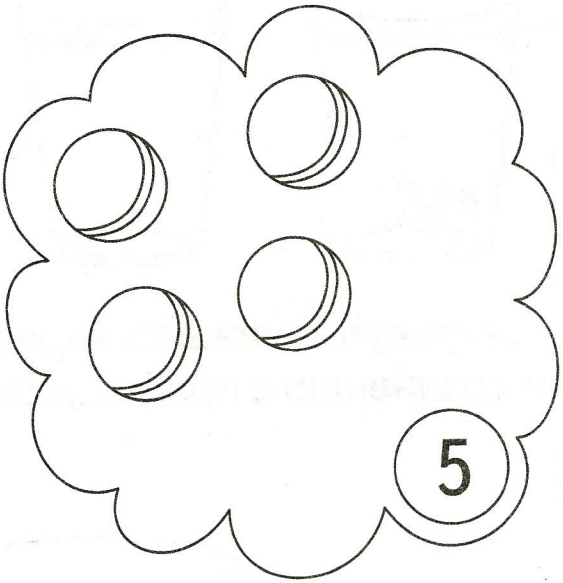

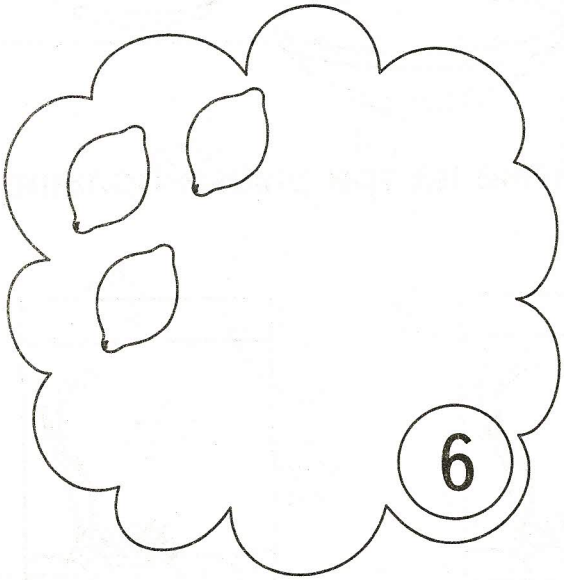

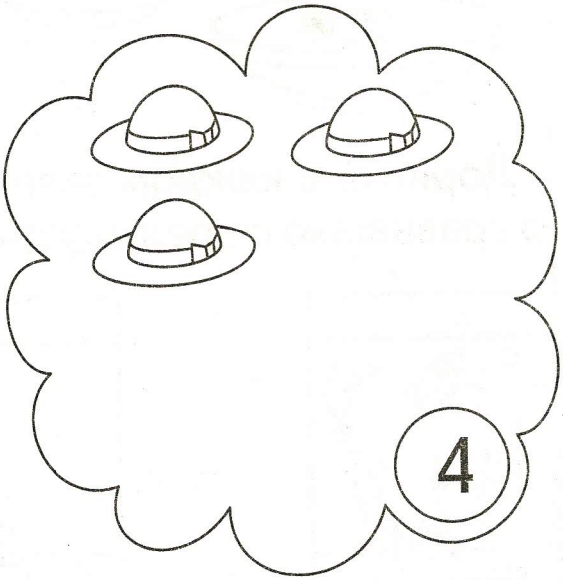

Дорисуй в каждой группе на столько больше предметов, сколько обозначено цифрой. Сколько предметов в каждой группе получилось?

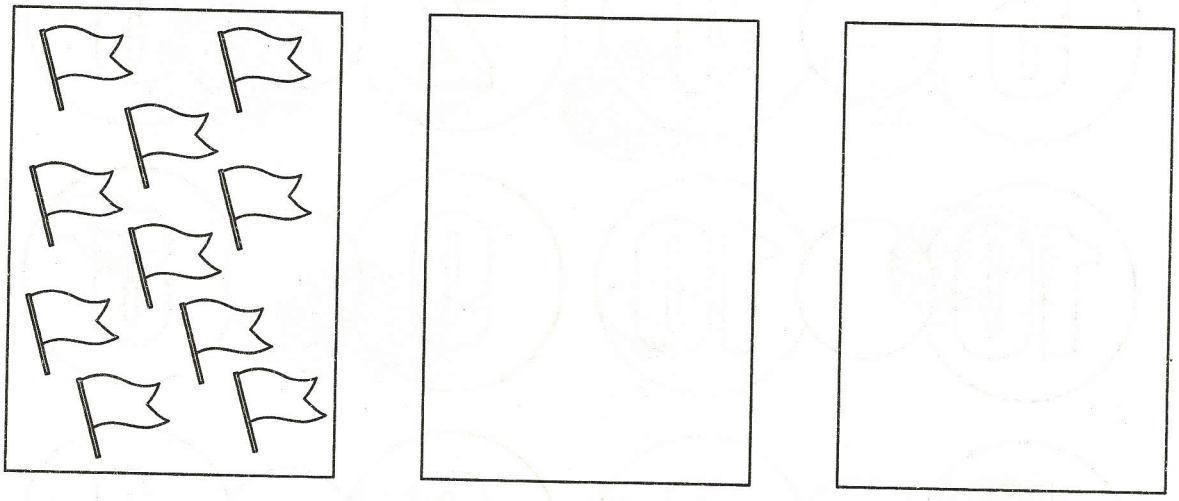

Нарисуй в каждом следующем прямоугольнике столько флажков, чтобы их было на один меньше, чем в предыдущем. Сравни количество предметов.

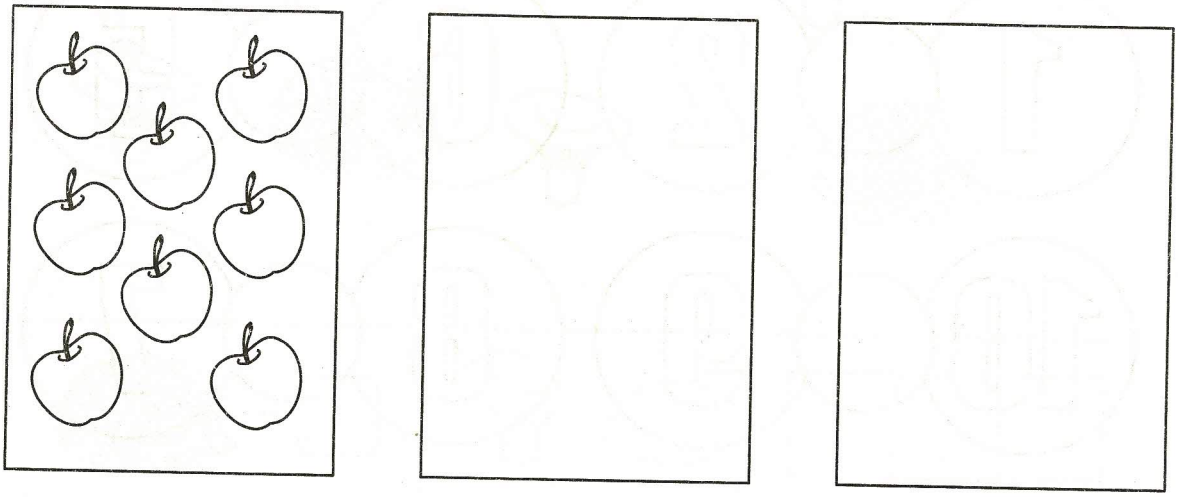

Нарисуй в каждом следующем прямоугольнике столько яблок, чтобы их было на один больше, чем в предыдущем. Сравни количество предметов.

Расставь знаки “>”, “<”, “=”.

5 ○ 4 2 ○ 6

10 ○ 10 9 ○ 8

7 ○ 3 3 ○ 4

1 ○ 2 6 ○ 5

10 ○ 9 8 ○ 7

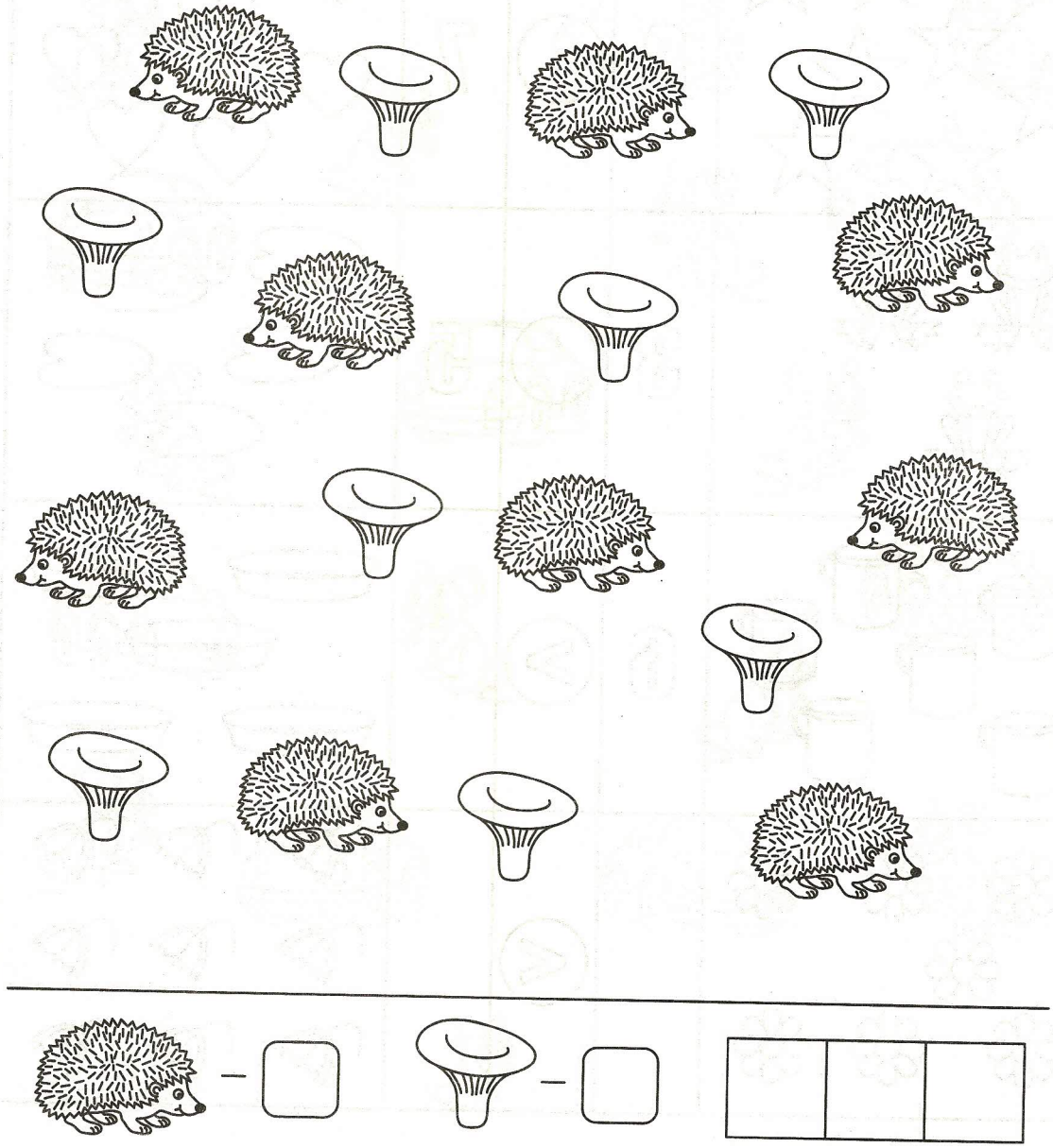

Сколько ёжиков? Сколько грибочков? Чего больше — ёжиков или грибочков? Запиши и поставь знак.

Найди закономерность и заполни таблицу.

	8	○	7	
	3	○	5	
	6	>		
		<		

Сколько машин? Сколько мышат? Чего меньше — машин или мышат? Запиши.

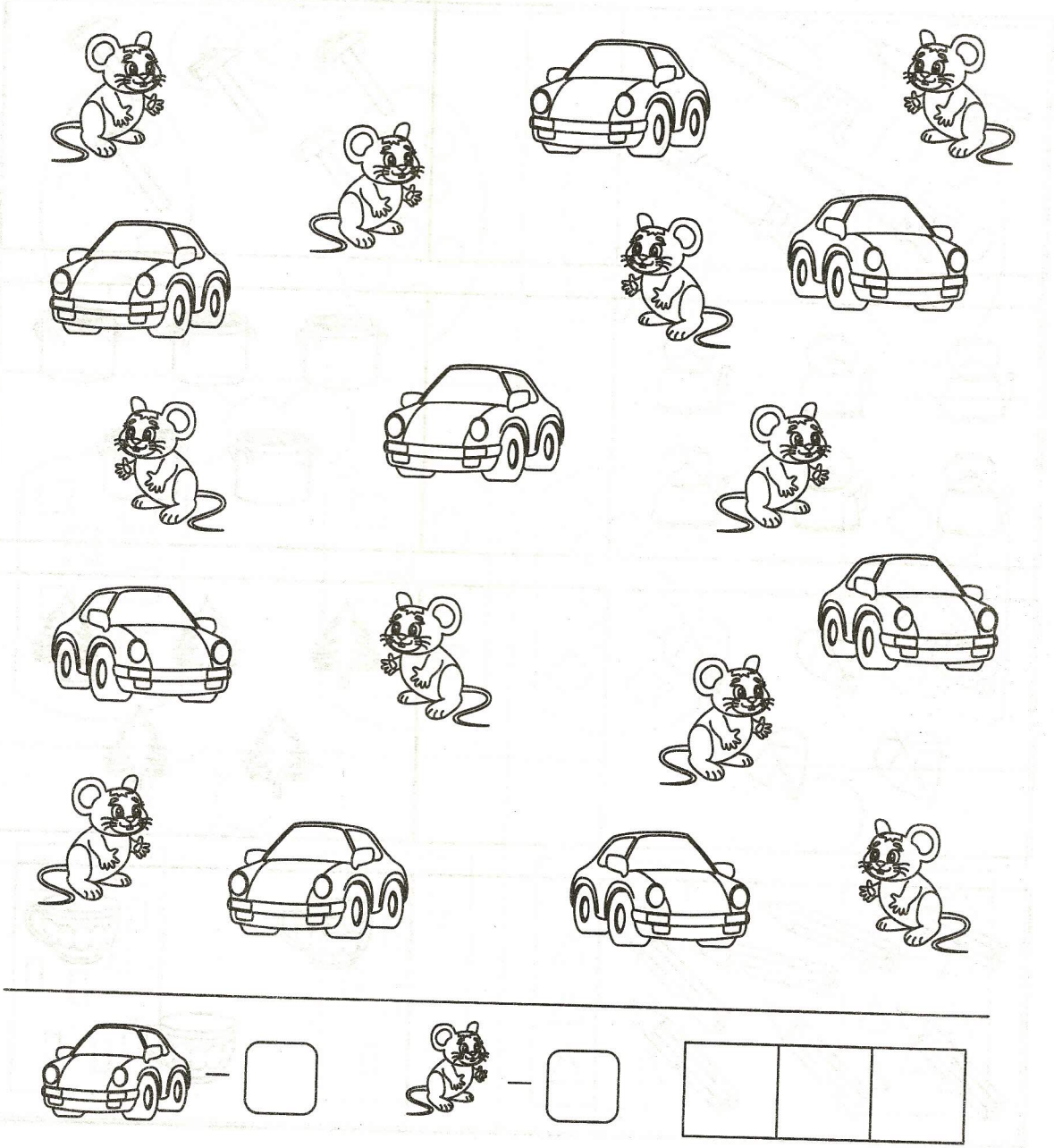

Сосчитай предметы. Поставь знаки “>”, “<”, “=”.

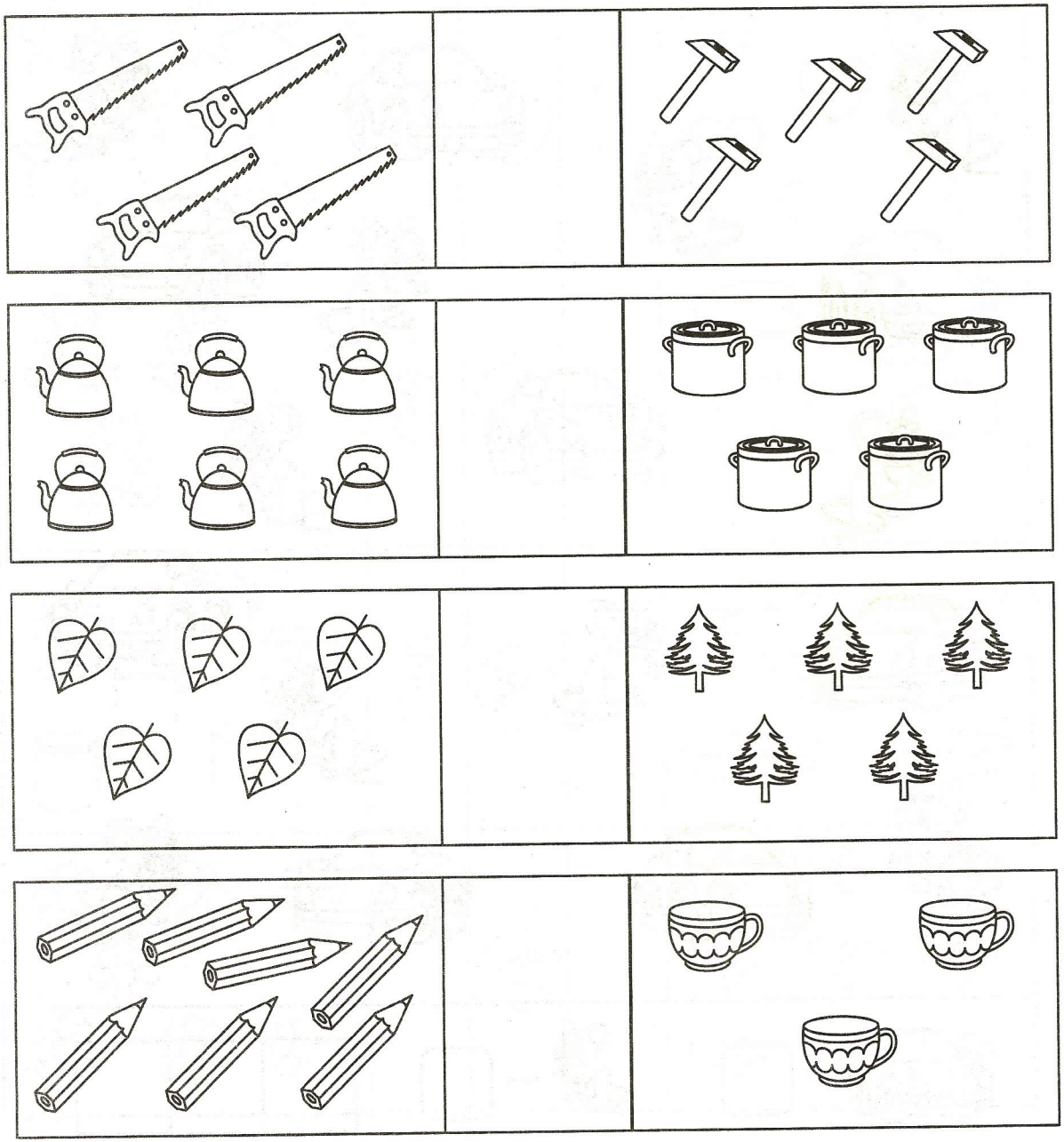

Сосчитай все фигурки, напиши нужную цифру, поставь знаки “>”, “<”, “=”.

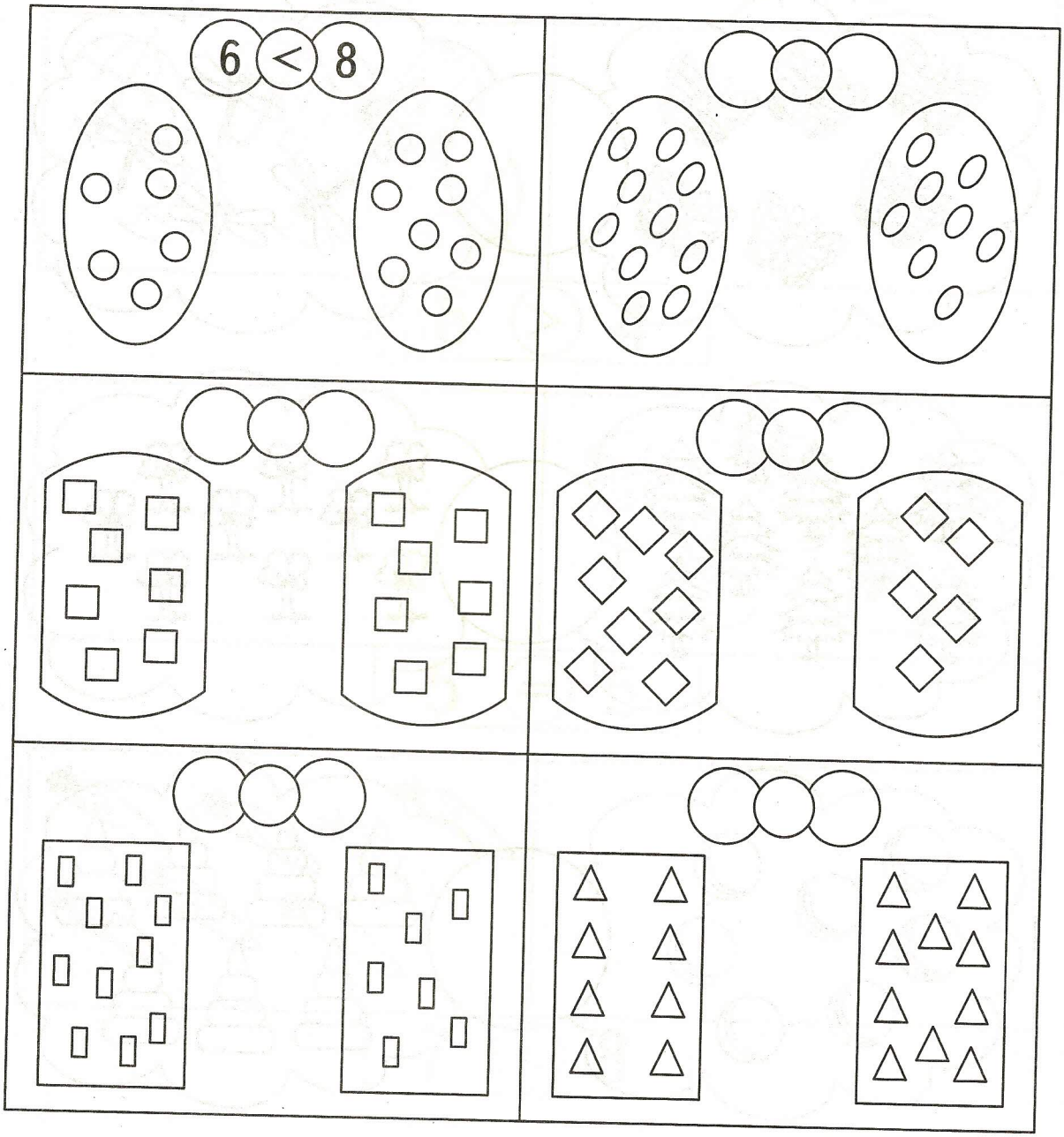

Расставь нужные знаки “>”, “<”, “=”.

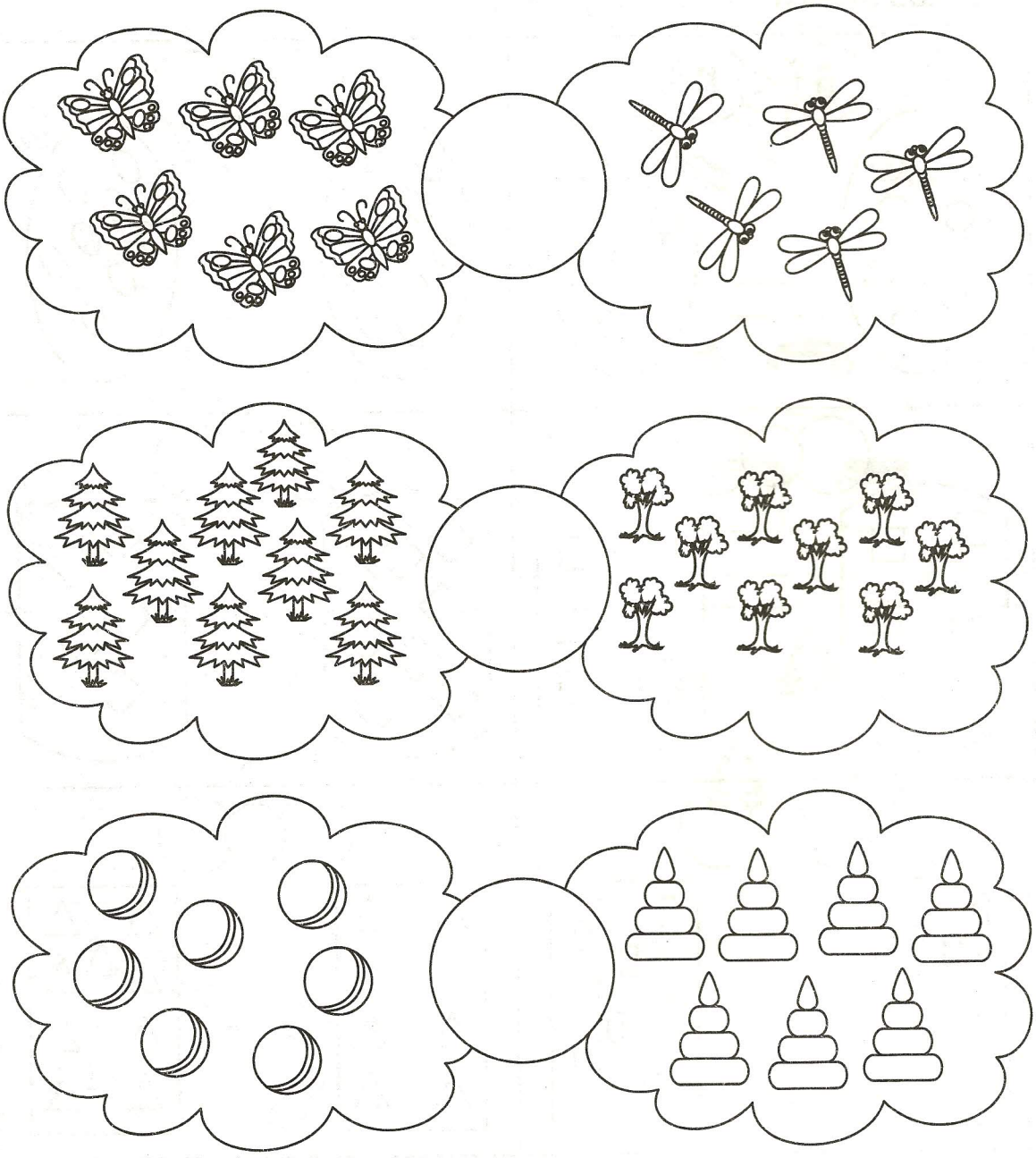

Дорисуй в пустых рамках нужное количество предметов так, чтобы уравнение было верным.

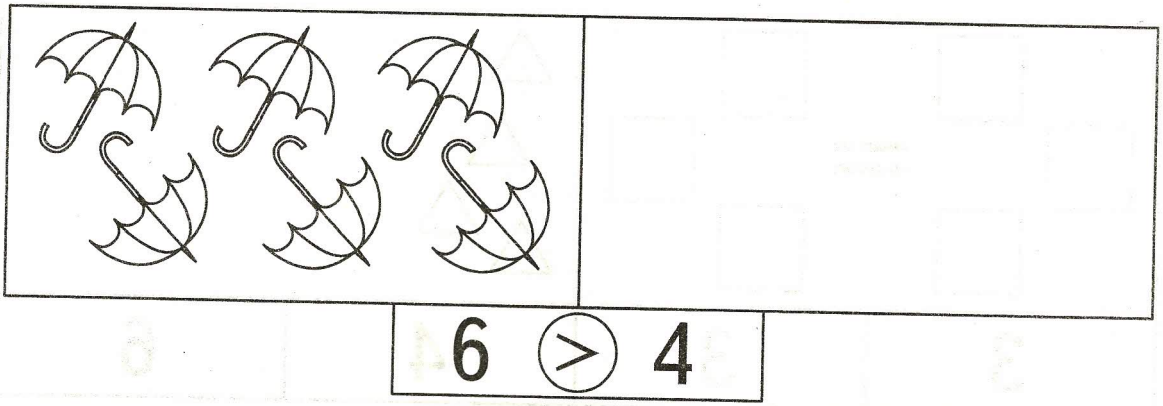

6 > 4

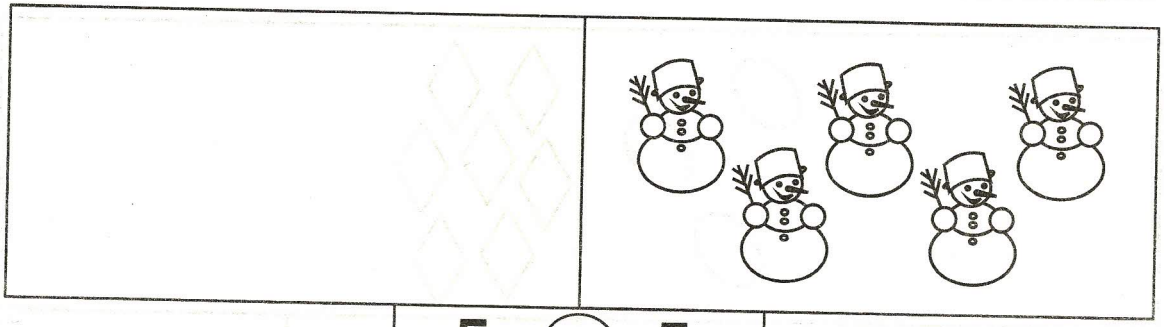

5 = 5

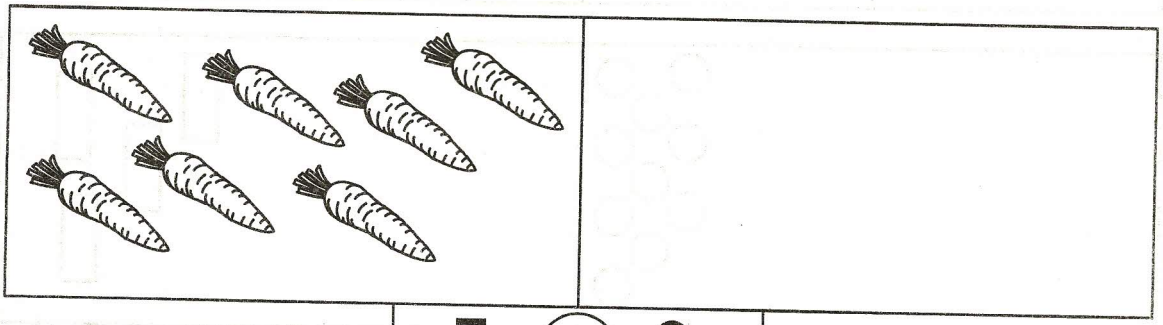

7 < 8

Дорисуй фигурки.

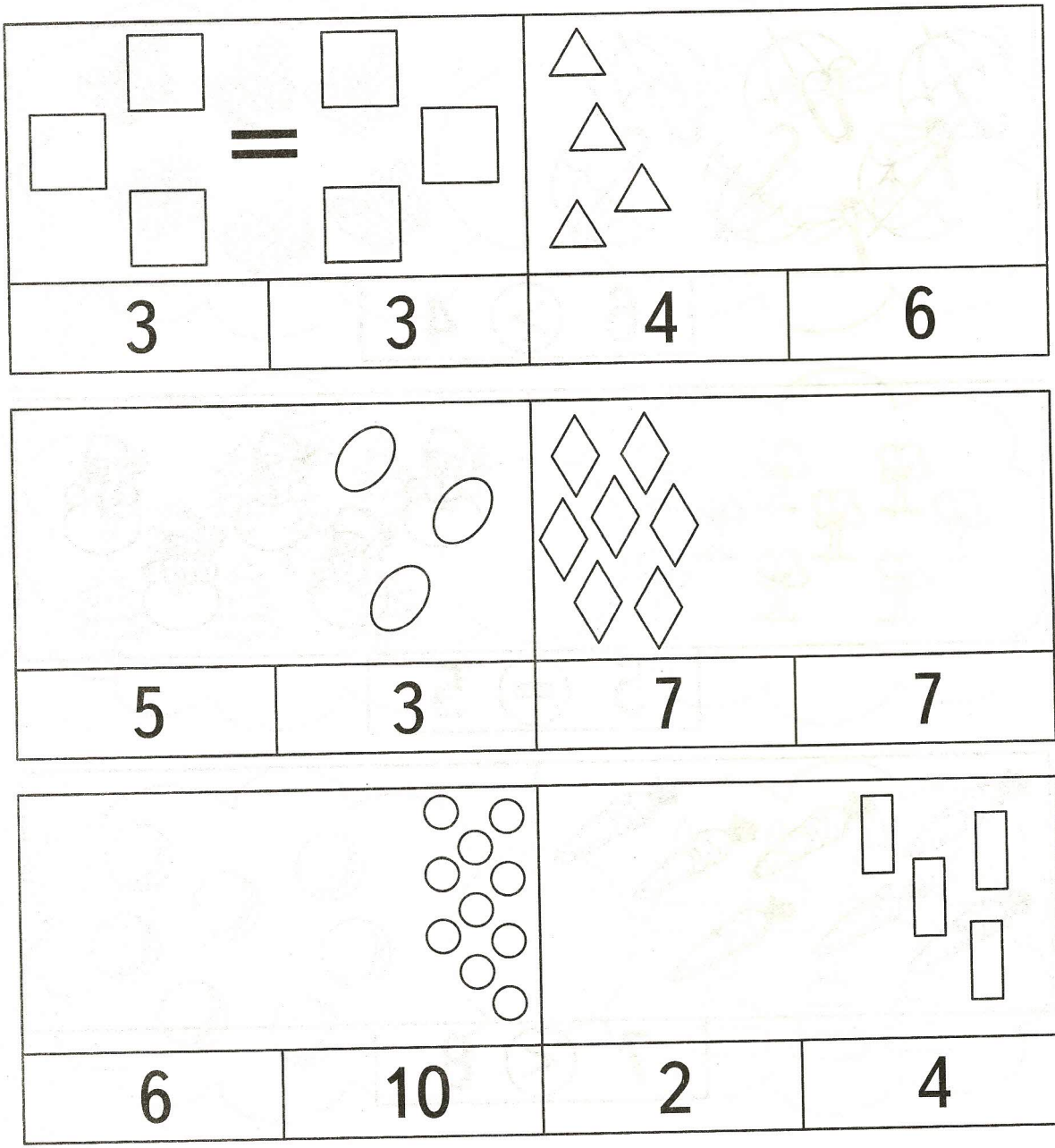

Расставь нужные знаки “>”, “<”, “=”.

Серия «Умный малыш»
Сравнение чисел.

ИП Бурдина С.В., г. Киров, ул. Проектная, 28
ОГРН 304434534600162
Адрес производства:
ОАО «Дом печати—ВЯТКА», г. Киров, ул. Московская, 122
Тел./факс (8332) 55-90-40, 55-87-61, 55-89-61
E-mail: burdina_kirov@mail.ru www.burdina-kirov.ru

Тираж 10 000 экз. Заказ № 2731. Арт. Д-764
© ИП Бурдина С.В.

ГУП ОЦ Московский Дом Книги
Сравнение чисел Д-76
4/Математика
3619895 Цена: 30.00
2021533736198950010 0

ОАО «Дом печати — ВЯТКА»